第一章 数与量的对应

纸上练习作业

1.1 数棒与数字板的纸上练习

1.2 数字的临摹作业

1.3 纺锤棒箱的纸上练习

1.4 数字与筹码的纸上练习

1.5 彩色串珠的纸上练习

1.6 10 以内的趣味数数练习

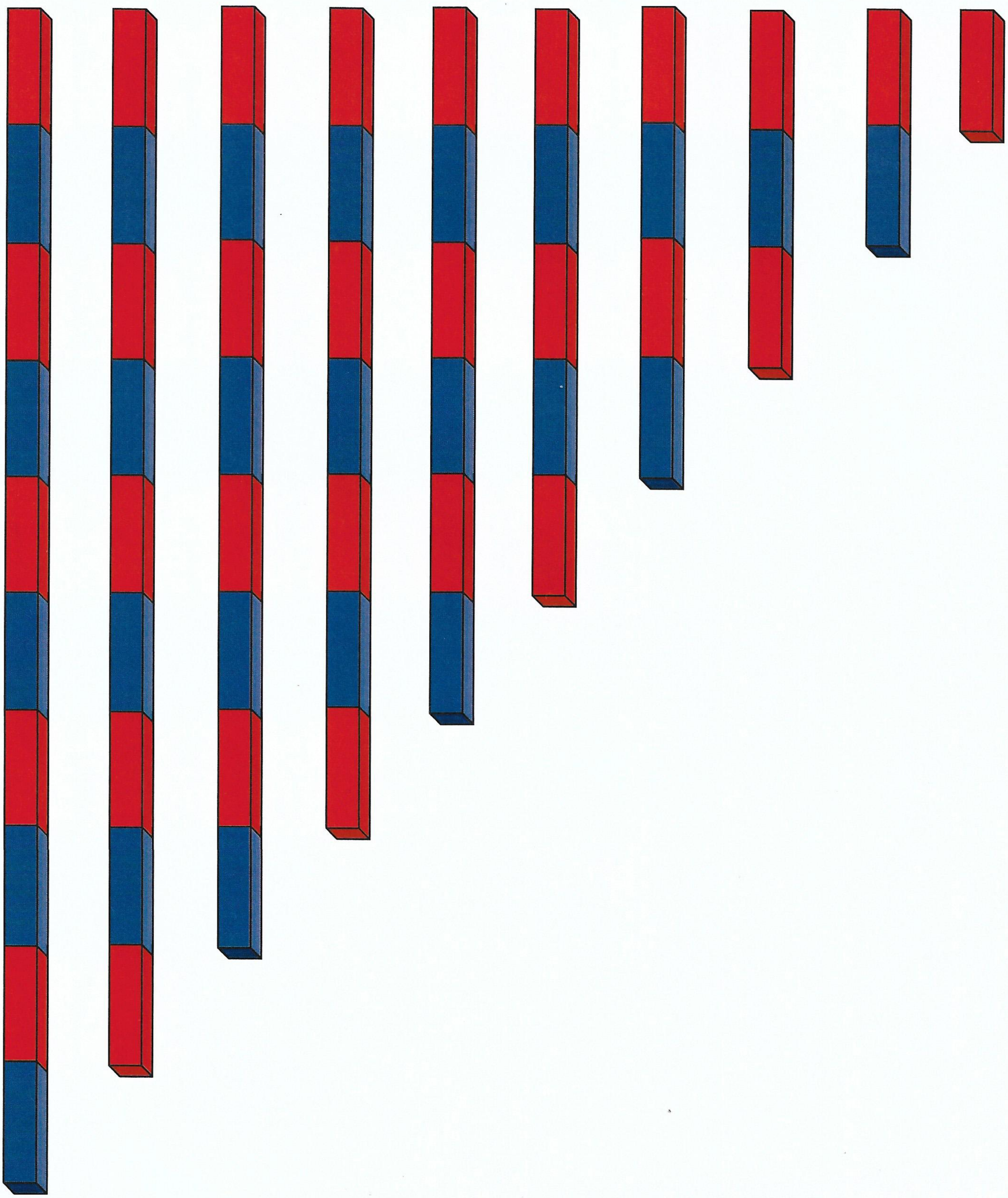

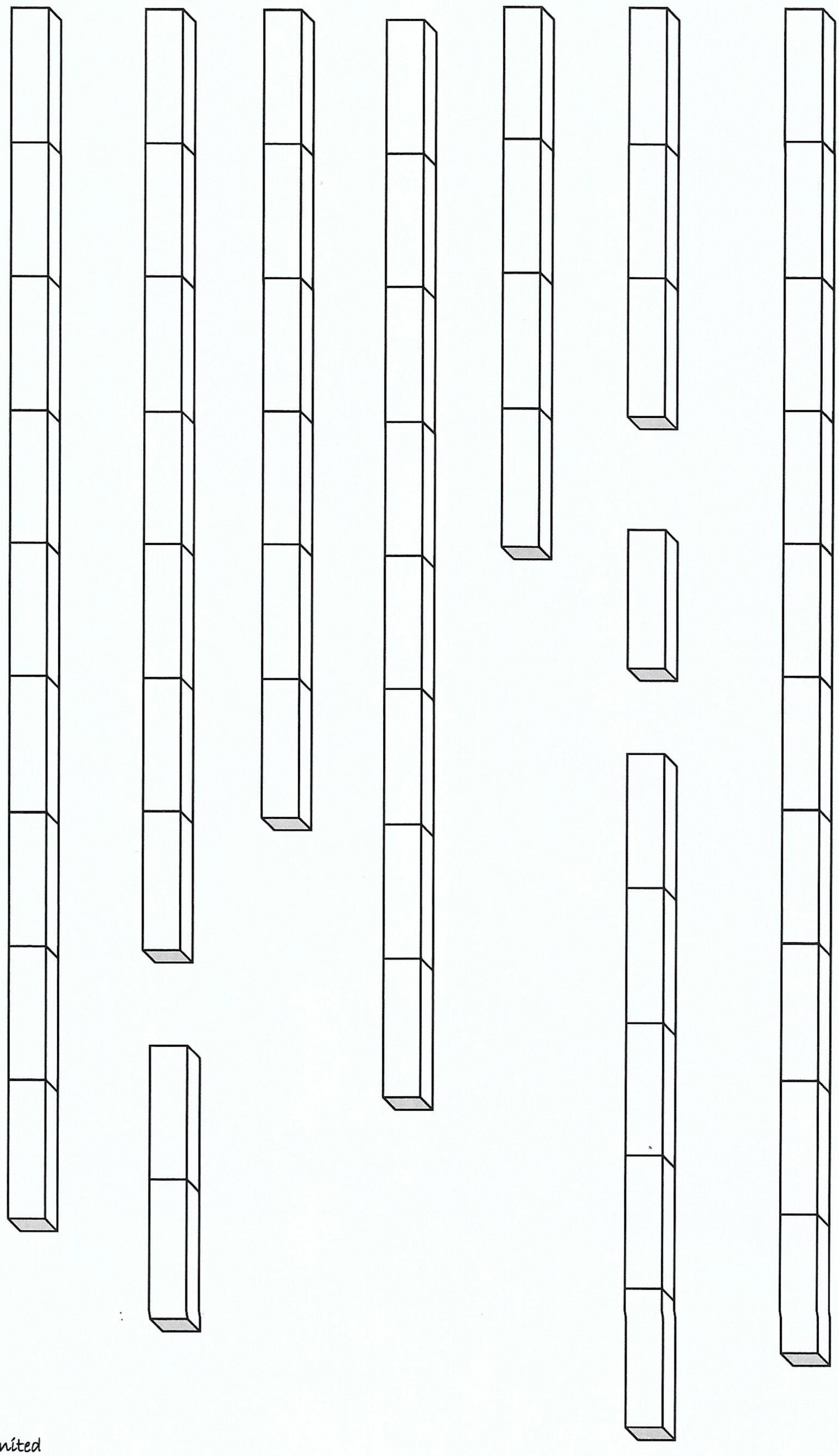

作业编号：1-1-2

作业名称：数与量的对应 - 数棒 - 乱序配对（剪贴工）

使用说明：剪下彩色的数棒，贴在对应的黑白数棒上

孩子姓名：_____ 工作日期：_____

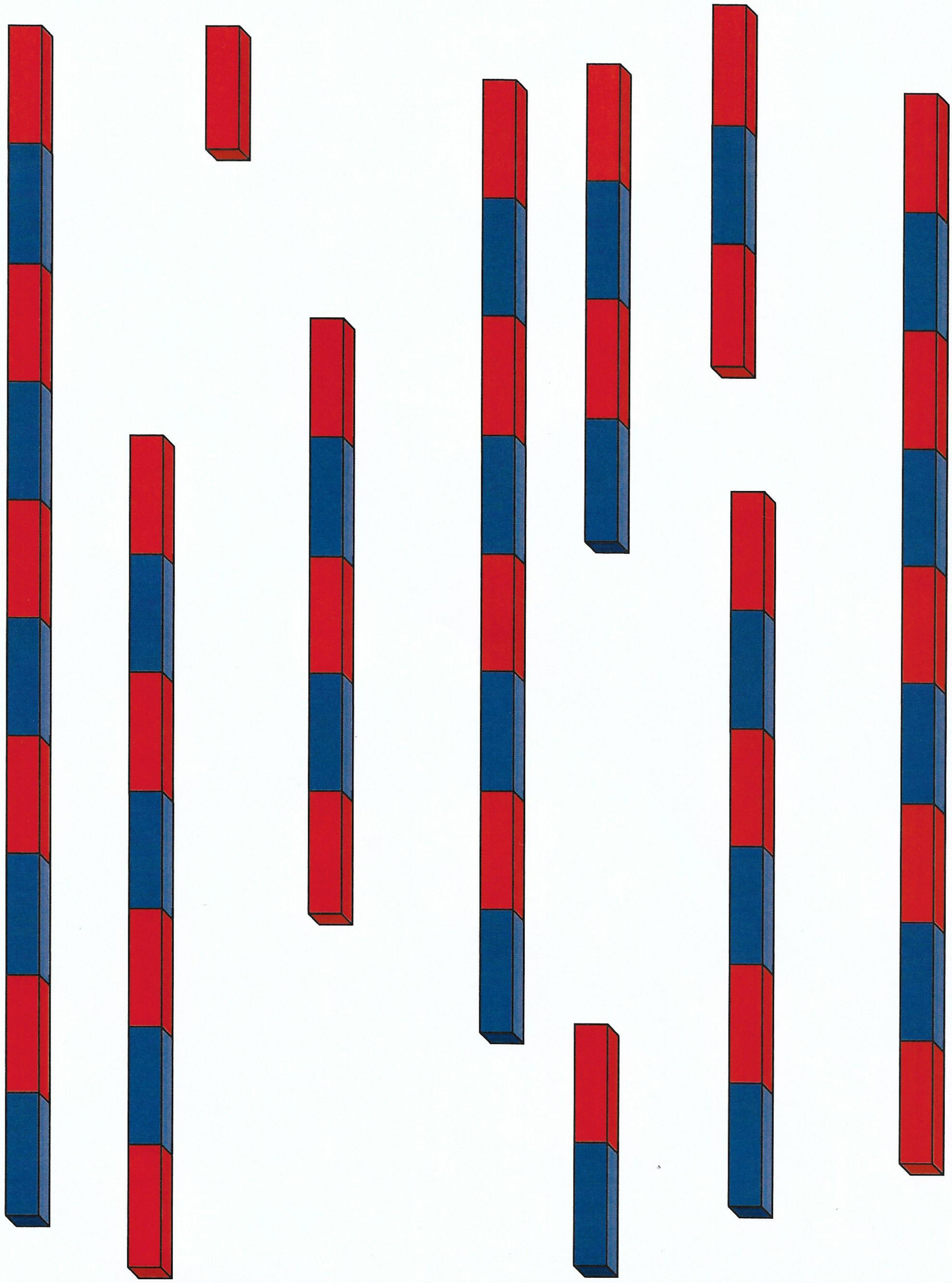

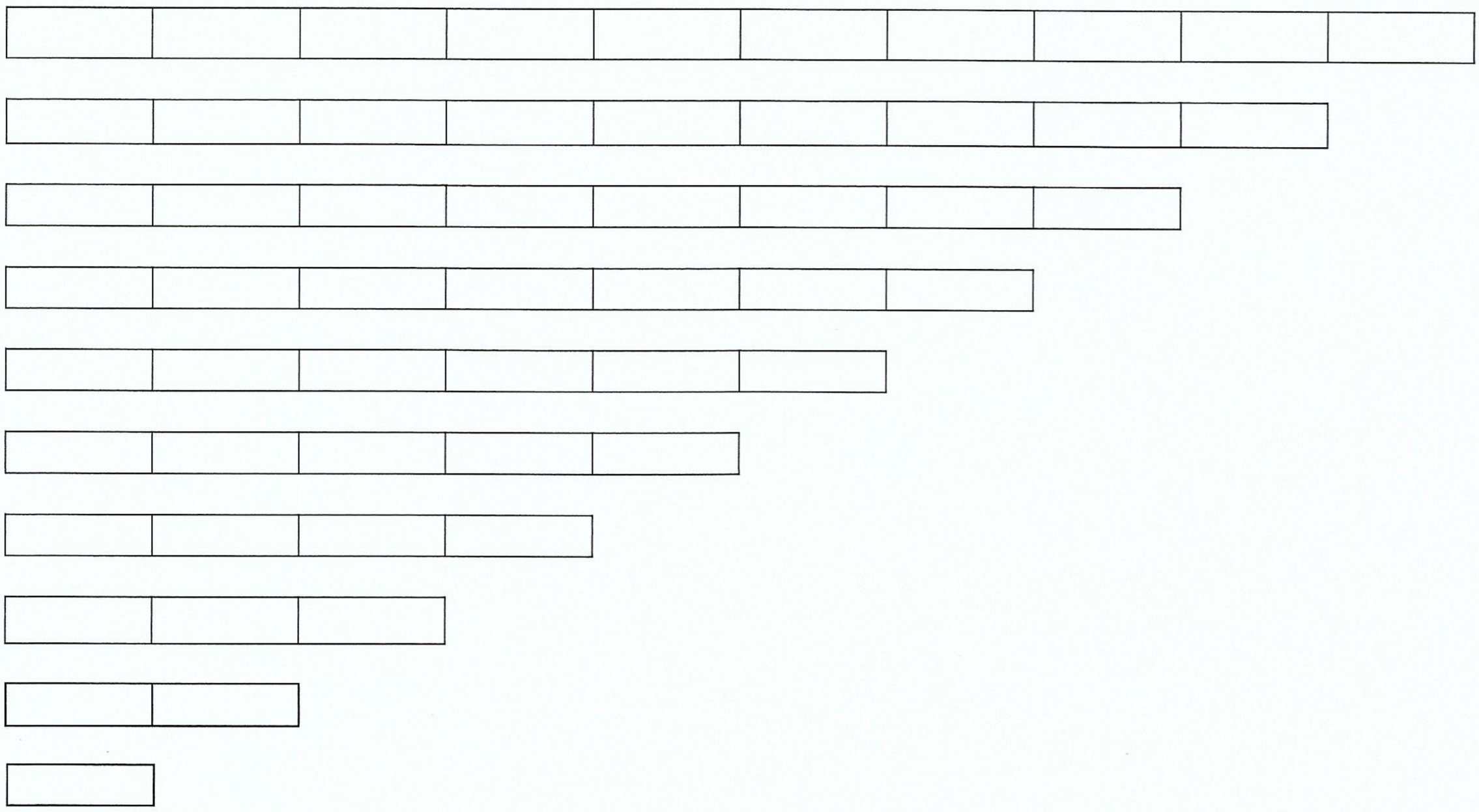

作业编号：1-1-3

作业名称：数与量的对应 - 数棒 - 涂色

使用说明：用红蓝色彩笔将空白数棒涂色。

孩子姓名：_____ 工作日期：_____

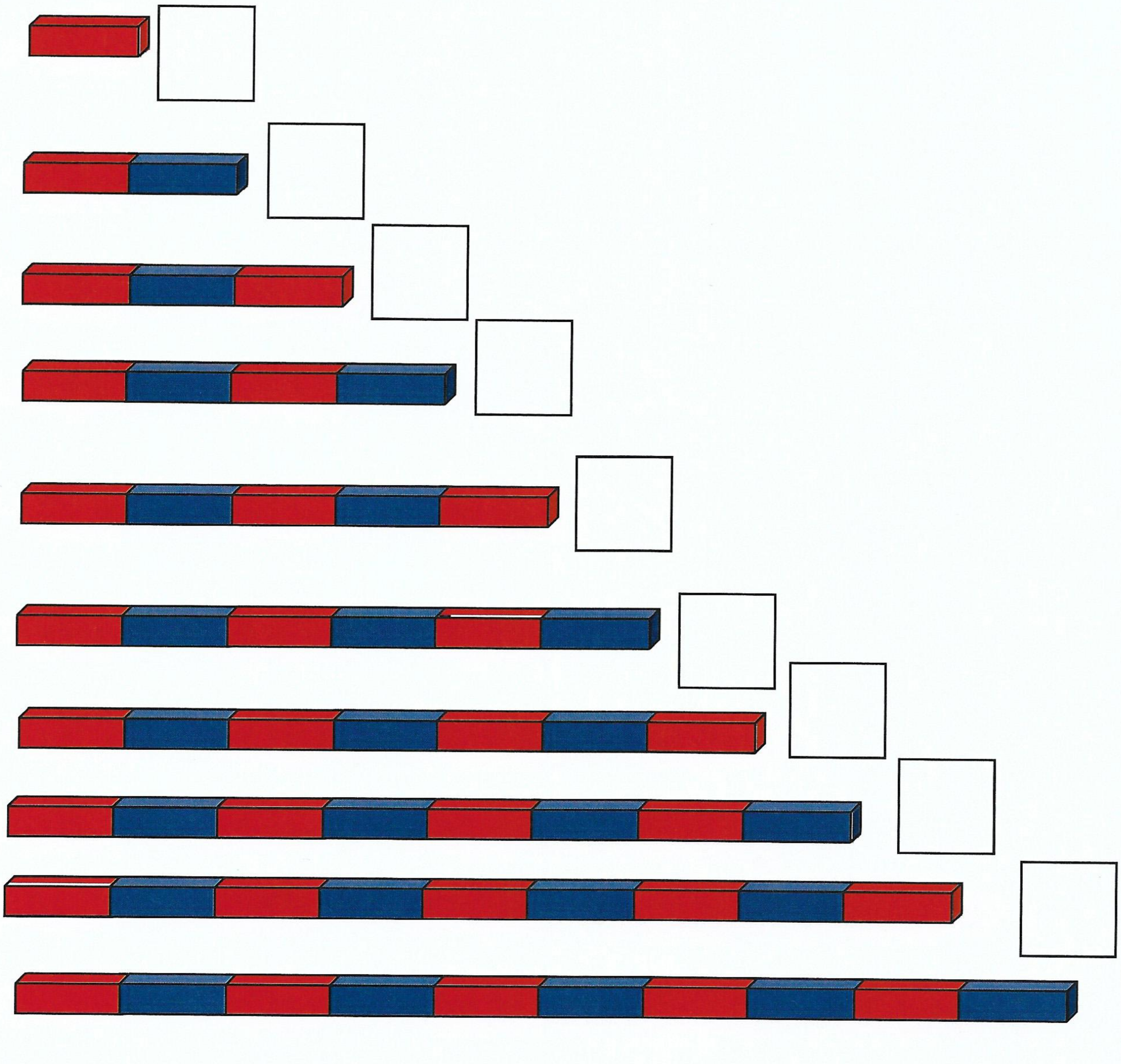

作业编号：1-1-4

作业名称：数与量的对应 - 数棒与数字卡 - 按序的数与量对应

使用说明：剪下数字框，贴在对应数量的数棒旁

孩子姓名：_____ 工作日期：_____

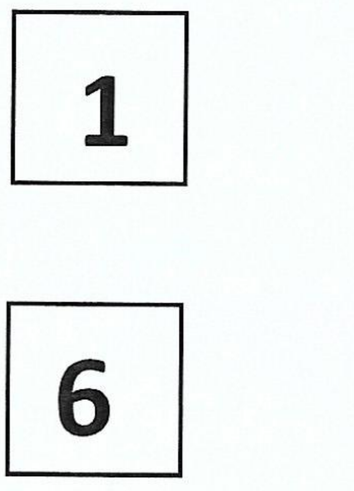

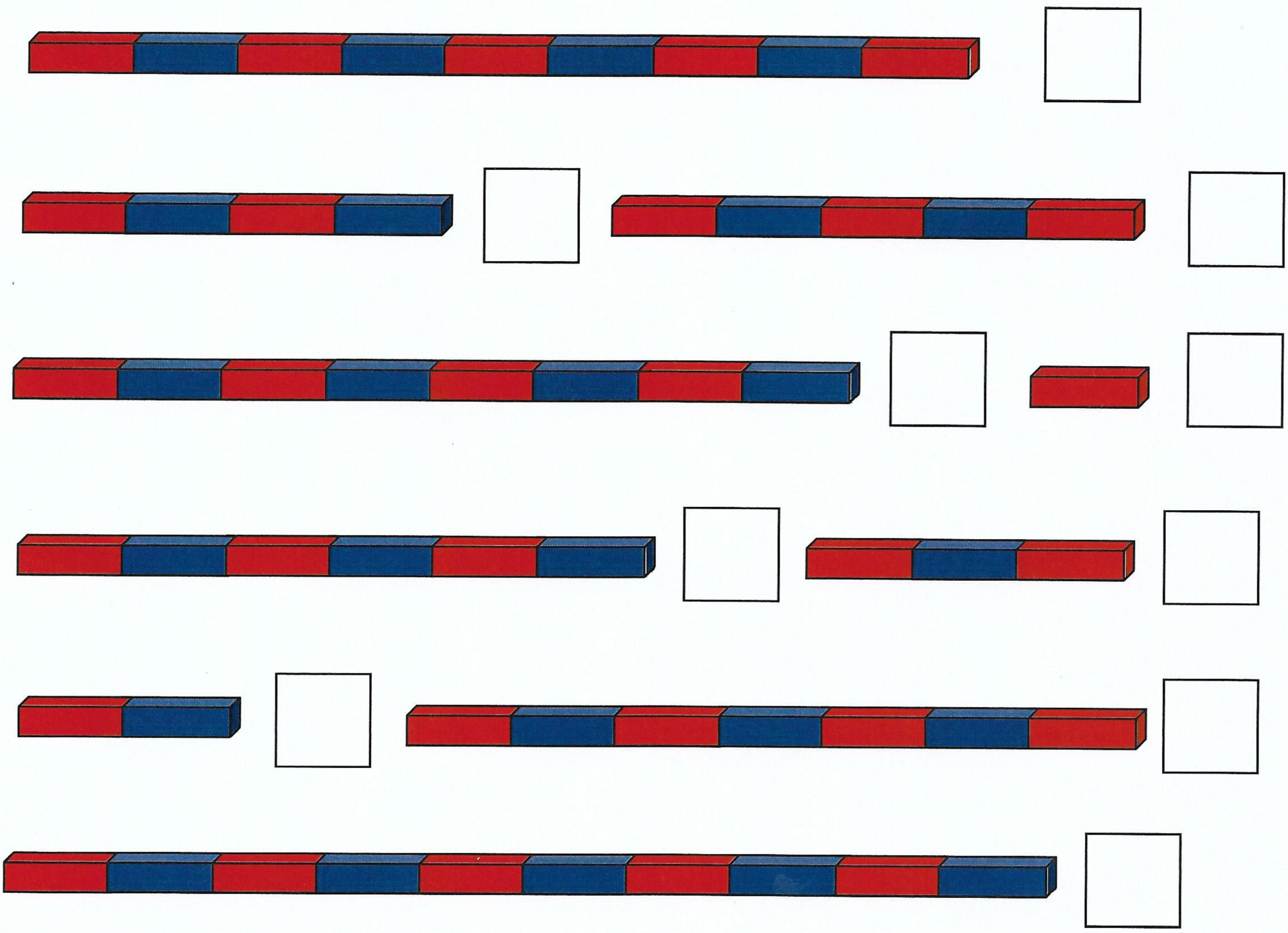

作业编号：1-1-5

作业名称：数与量的对应 - 数棒与数字卡 - 乱序的数与量对应

使用说明：剪下数字框，贴在对应数量的数棒旁

孩子姓名：_____ 工作日期：_____

6 4 1 10 8

2 9 7 3 5

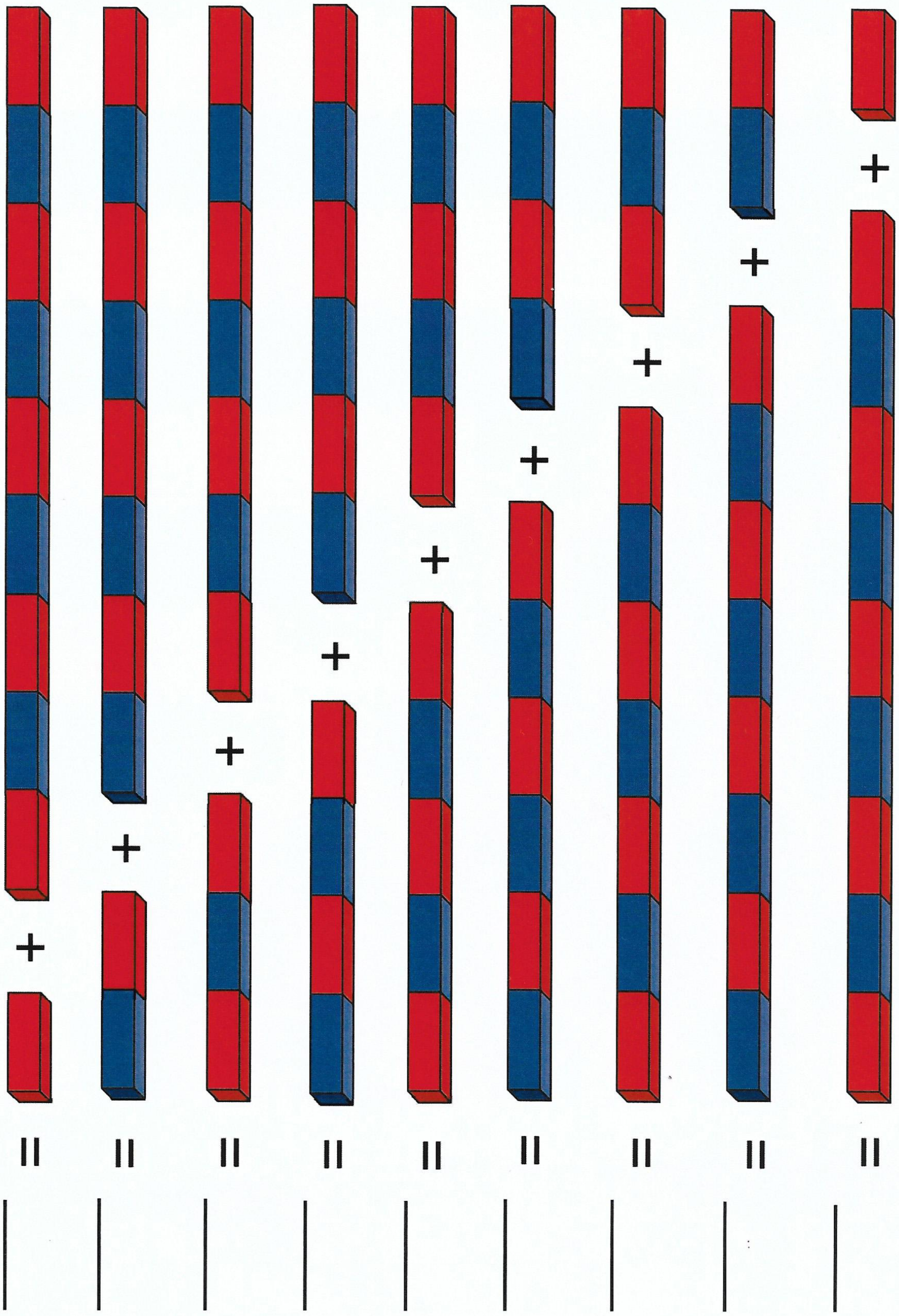

作业编号：1-1-6

作业名称：数与量的对应 - 数棒 - 合十

使用说明：将加法左右两边数棒的量相加，在等号右边写出结果。

备注：需要有“数棒合十”练习的经验，且认识加号和等号。

孩子姓名：_____ 工作日期：_____

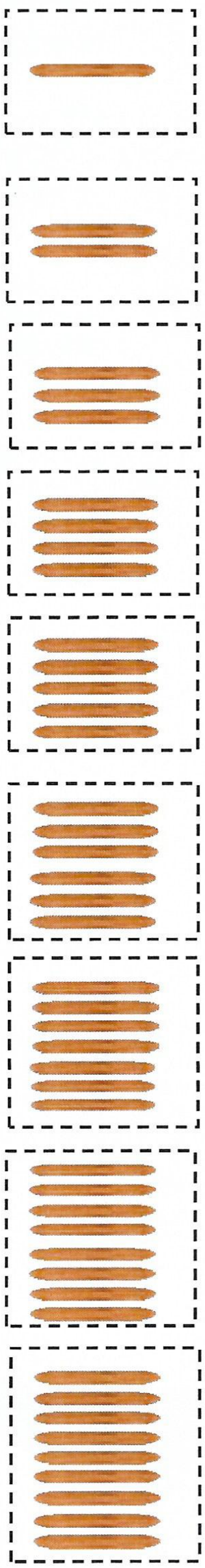

作业编号：1-3-1

作业名称：数与量的对应 - 纺锤棒箱 - 数与量的顺序对应

使用说明：沿虚线剪下纺锤棒的图片，贴在对应的数字下的方框内。

孩子姓名：_____ 工作日期：_____

	0
	1
	2
	3
	4
	5
	6
	7
	8
	9

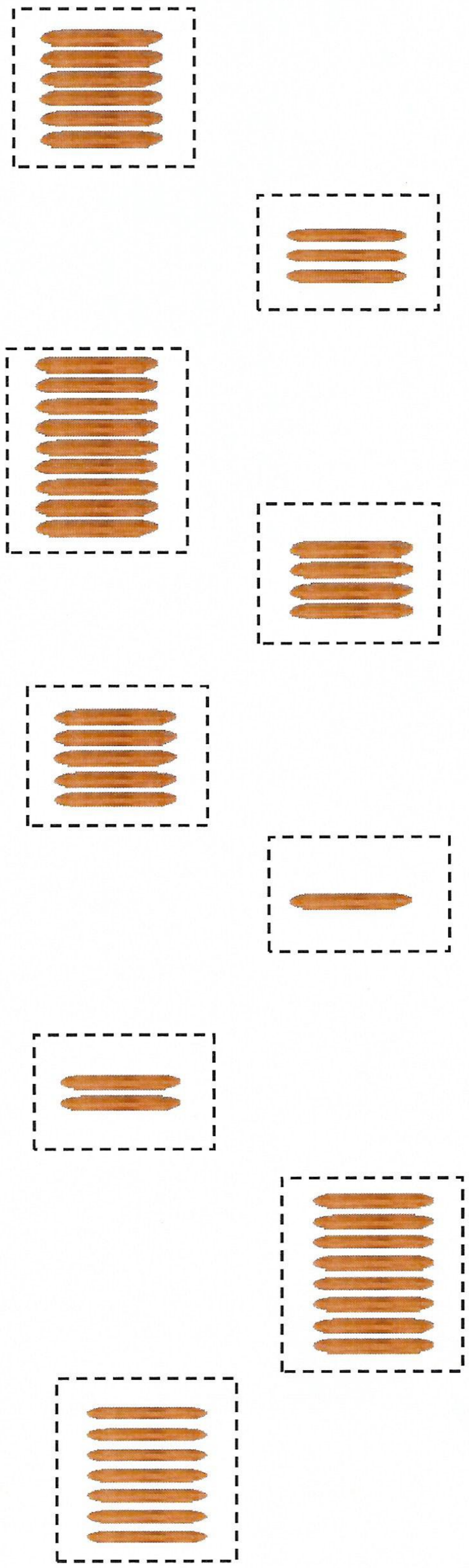

作业编号：1-3-2

作业名称：数与量的对应 - 纺锤棒箱 - 数与量的乱序对应

使用说明：剪下纺锤棒的图片，贴在对应的数字下的方框内。

孩子姓名：_____ 工作日期：_____

5	0	8	6	2	9

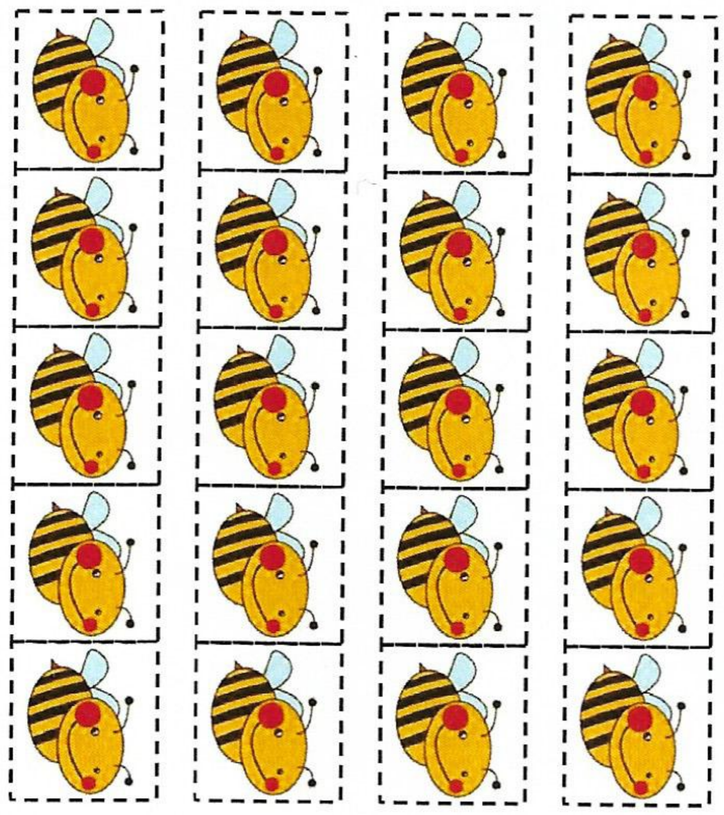

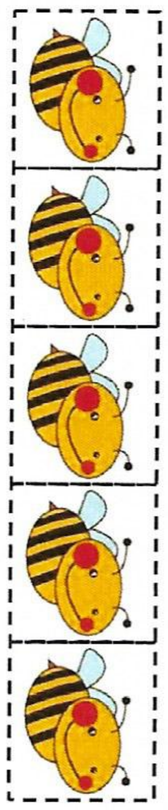

作业编号：1-3-4

作业名称：数与量的对应 - 纺锤棒箱 - 延伸活动 - 蜜蜂

使用说明：将下页的蜜蜂图片剪下后，在数字下放的框内贴上相应数量的蜜蜂图片。

孩子姓名：_____ 工作日期：_____

	0
	1
	2
	3
	4
	5
	6
	7
	8
	9

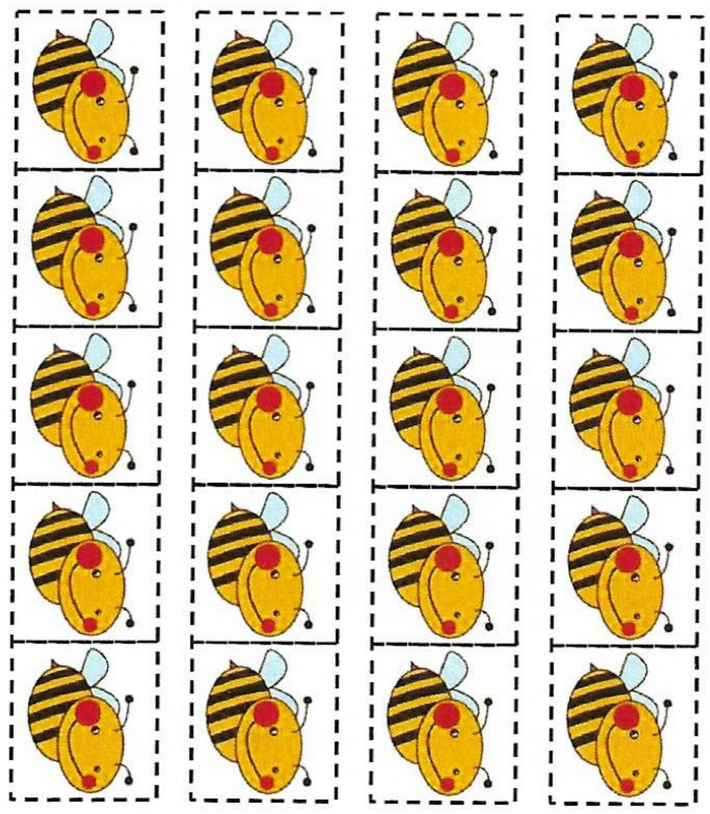

作业编号：1-3-5

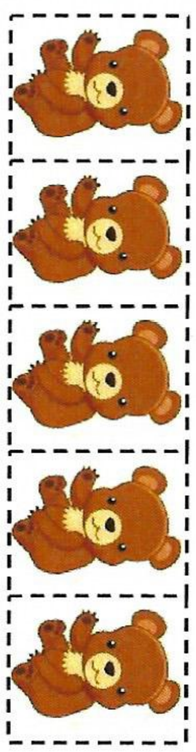

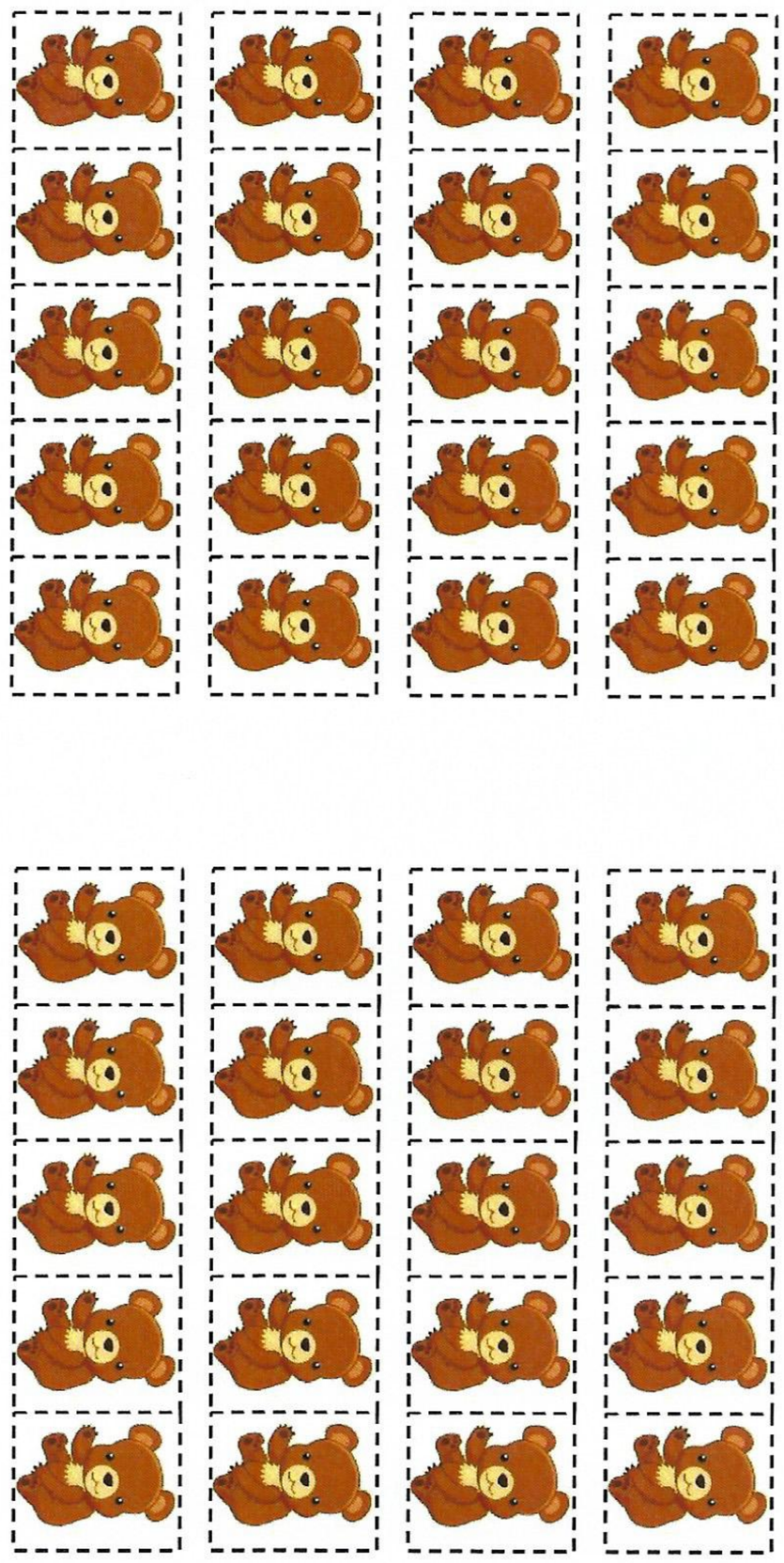

作业名称：数与量的对应 - 纺锤棒箱 - 延伸活动 - 小熊 （小熊加剪裁框）

使用说明：将下页的小熊图片剪下后，在数字下放的框内贴上相应数量的小熊图片。

孩子姓名：_____ 工作日期：_____

	0
	1
	2
	3
	4
	5
	6
	7
	8
	9

作业编号：1-3-6

作业名称：数与量的对应 - 纺锤棒箱 - 顺序写数字

使用说明：在方框内写上对应数量纺锤棒的数字。

孩子姓名：_____ 工作日期：_____

作业编号：1-3-7

作业名称：数与量的对应 - 纺锤棒箱 - 乱序写数字

使用说明：在方框内写上对应数量纺锤棒的数字。

孩子姓名：_____ 工作日期：_____

	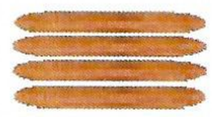
	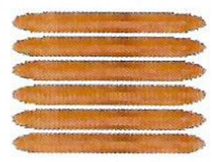
	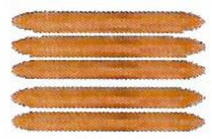
	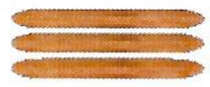
	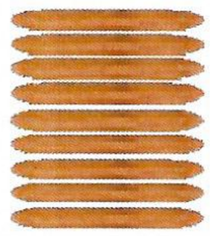
	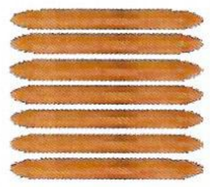
	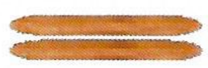
	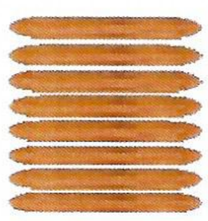

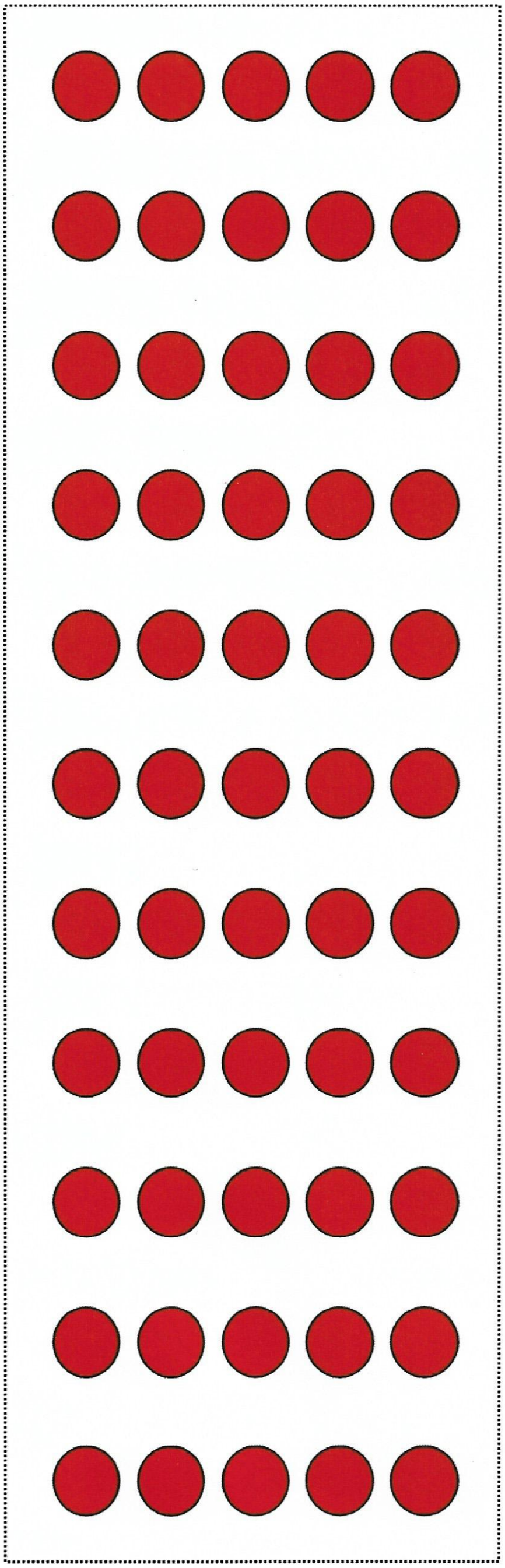

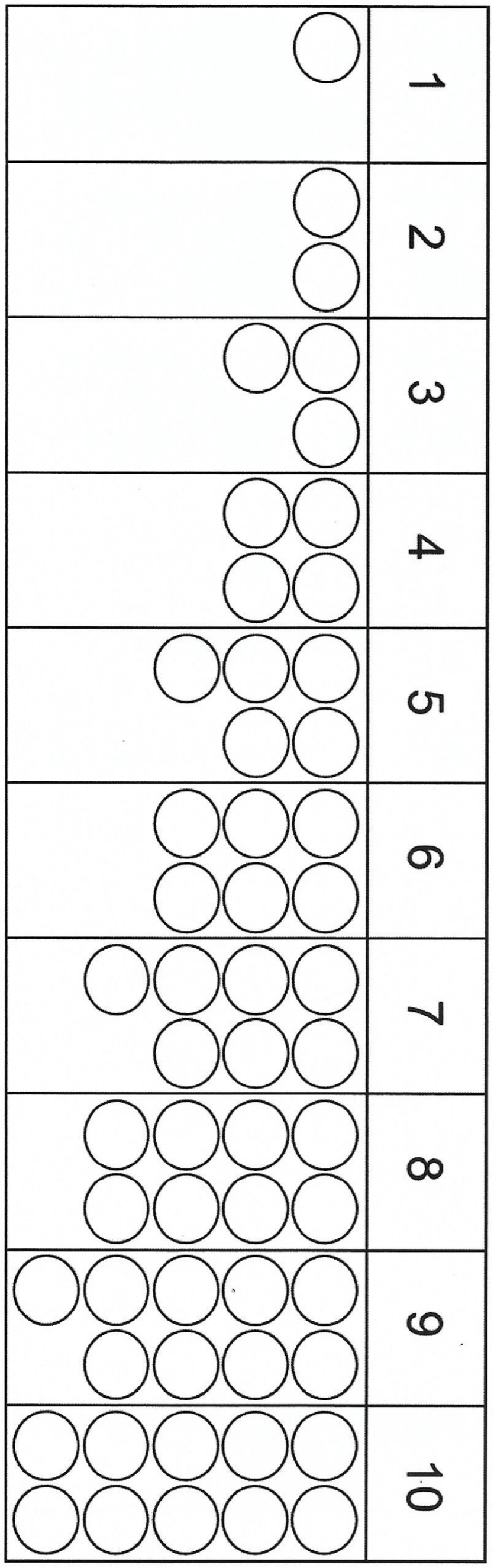

作业编号：1-4-2

作业名称：数与量的对应 - 数字与筹码 - 剪贴工（有控制）

使用说明：将红色筹码剪下，在数字下的方框中贴上对应数量的红色筹码

孩子姓名：_____　　工作日期：_____

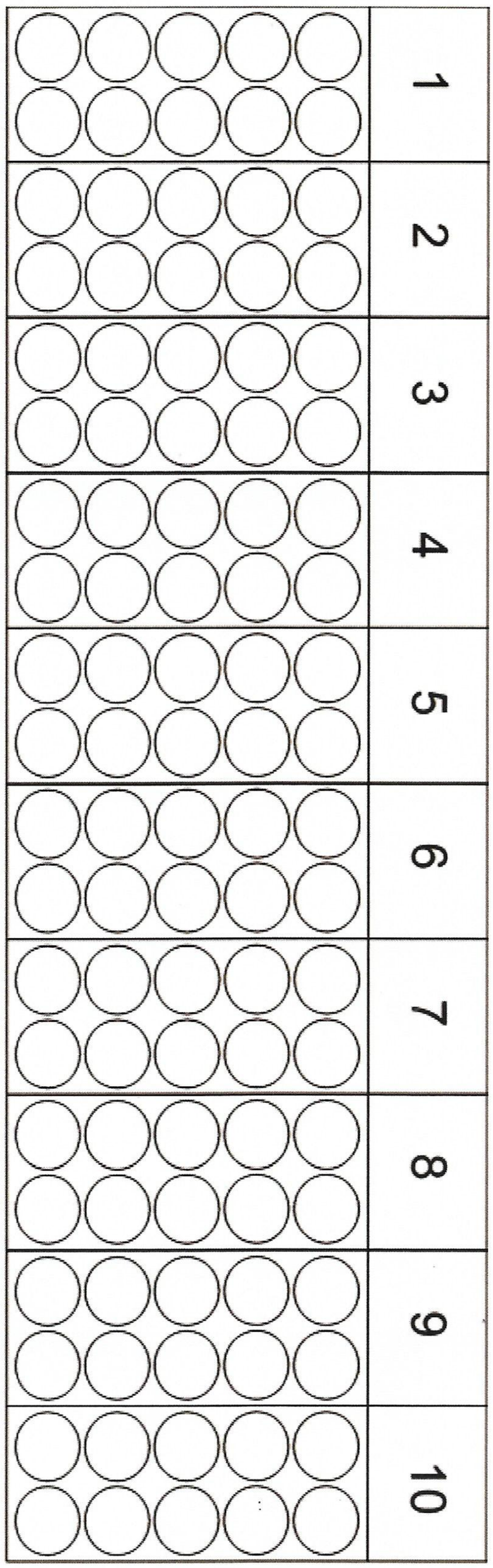

作业编号：1-4-3

作业名称：数与量的对应 - 数字与筹码 - 涂色（无控制）

使用说明：在数字下的方框内，为相应数量的筹码涂色。

孩子姓名：_____ 工作日期：_____

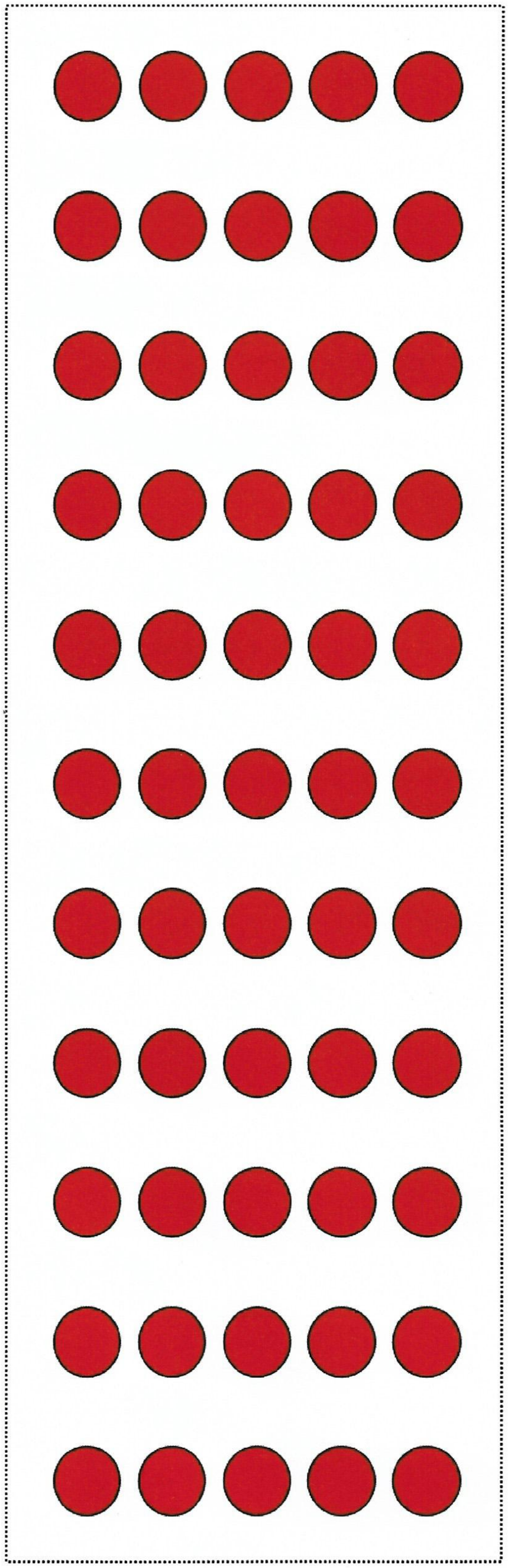

作业编号：1-4-4

作业名称：数与量的对应 - 数字与筹码 - 剪贴工（无控制）

使用说明：将红色筹码剪下，在数字下的方框中贴上对应数量的红色筹码。

孩子姓名：_____　　工作日期：_____

1	
2	
3	
4	
5	
6	
7	
8	
9	
10	

作业编号：1-4-5

作业名称：数与量的对应 - 数字与筹码 - 画筹码

使用说明：数字下的方框中画上对应数量的筹码。

孩子姓名：_____ 工作日期：_____

	1
	2
	3
	4
	5
	6
	7
	8
	9
	10

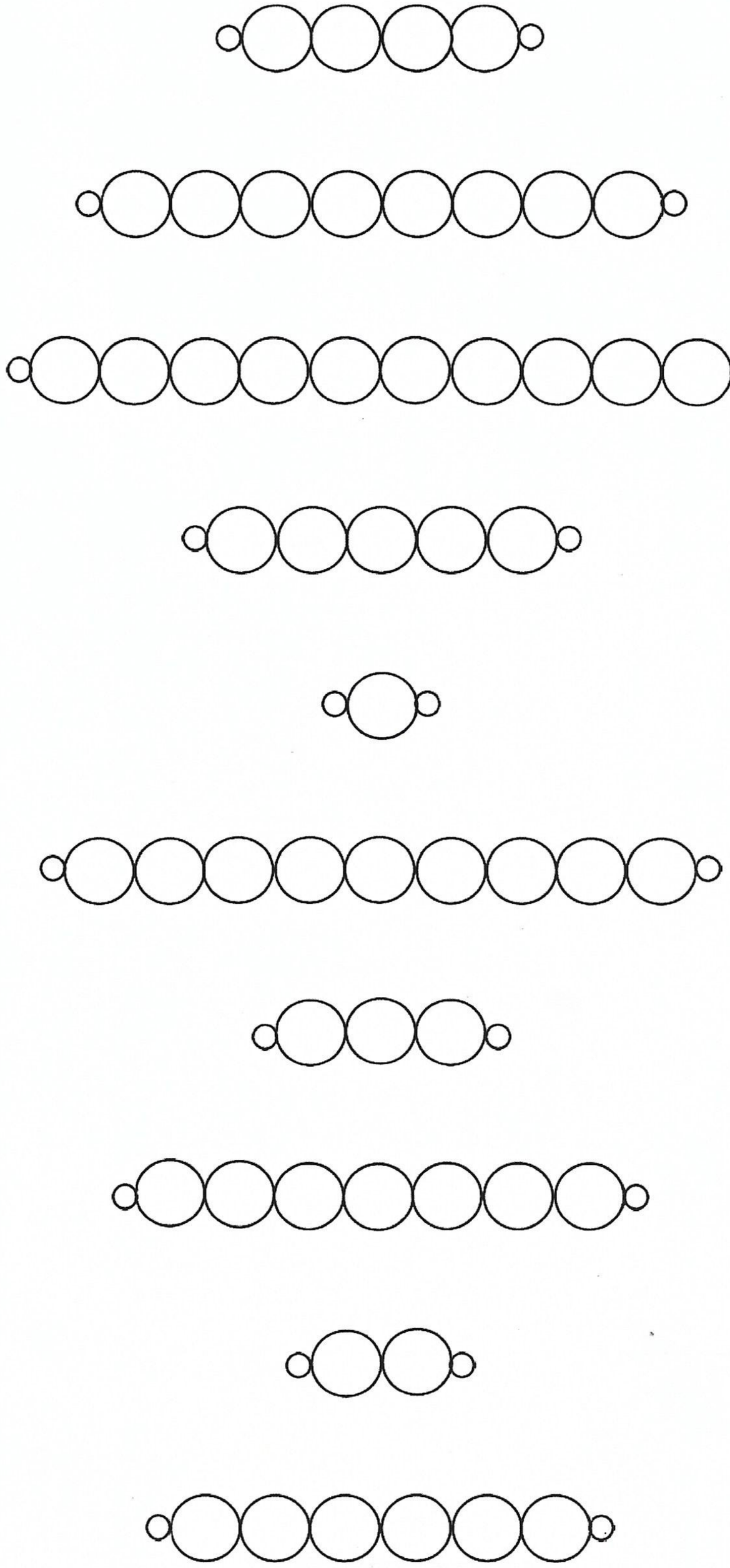

作业编号：1-5-2

作业名称：数与量的对应 - 彩色串珠 - 乱序涂色

使用说明：根据彩色串珠的颜色，为下方空白的串珠涂上颜色。

孩子姓名：_____　　工作日期：_____

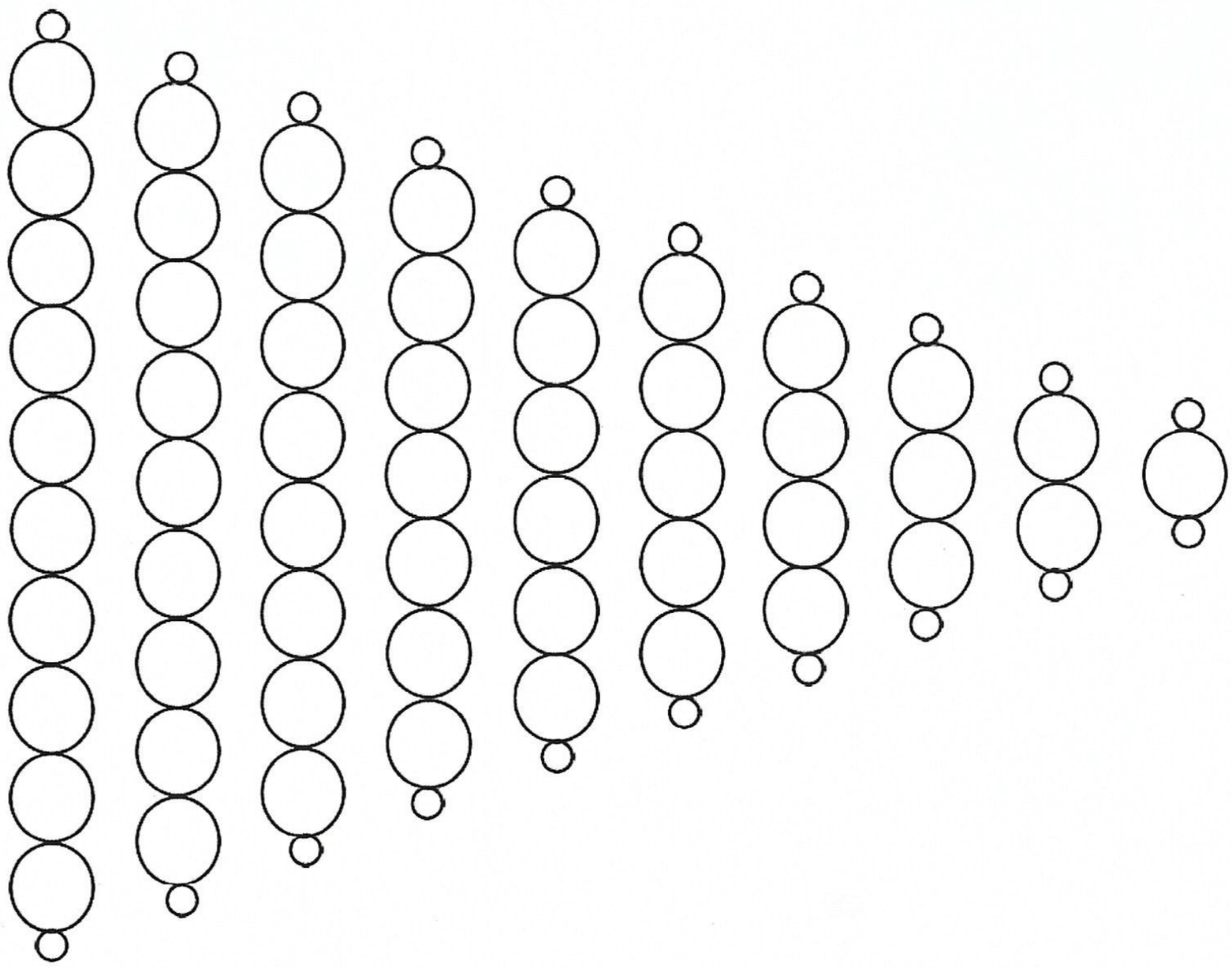

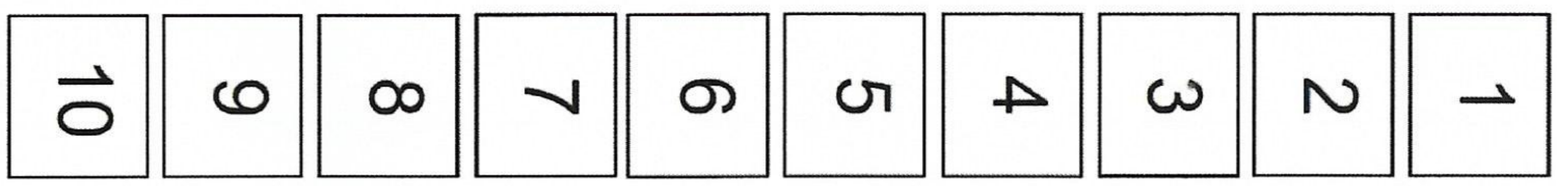

作业编号：1-5-3

作业名称：数与量的对应 - 彩色串珠 - 涂色并与数字卡连线（顺序）

使用说明：根据彩色串珠的颜色，为以下空白串珠涂色，并将串珠与对应的数字画线连接。

孩子姓名：_____　　工作日期：_____

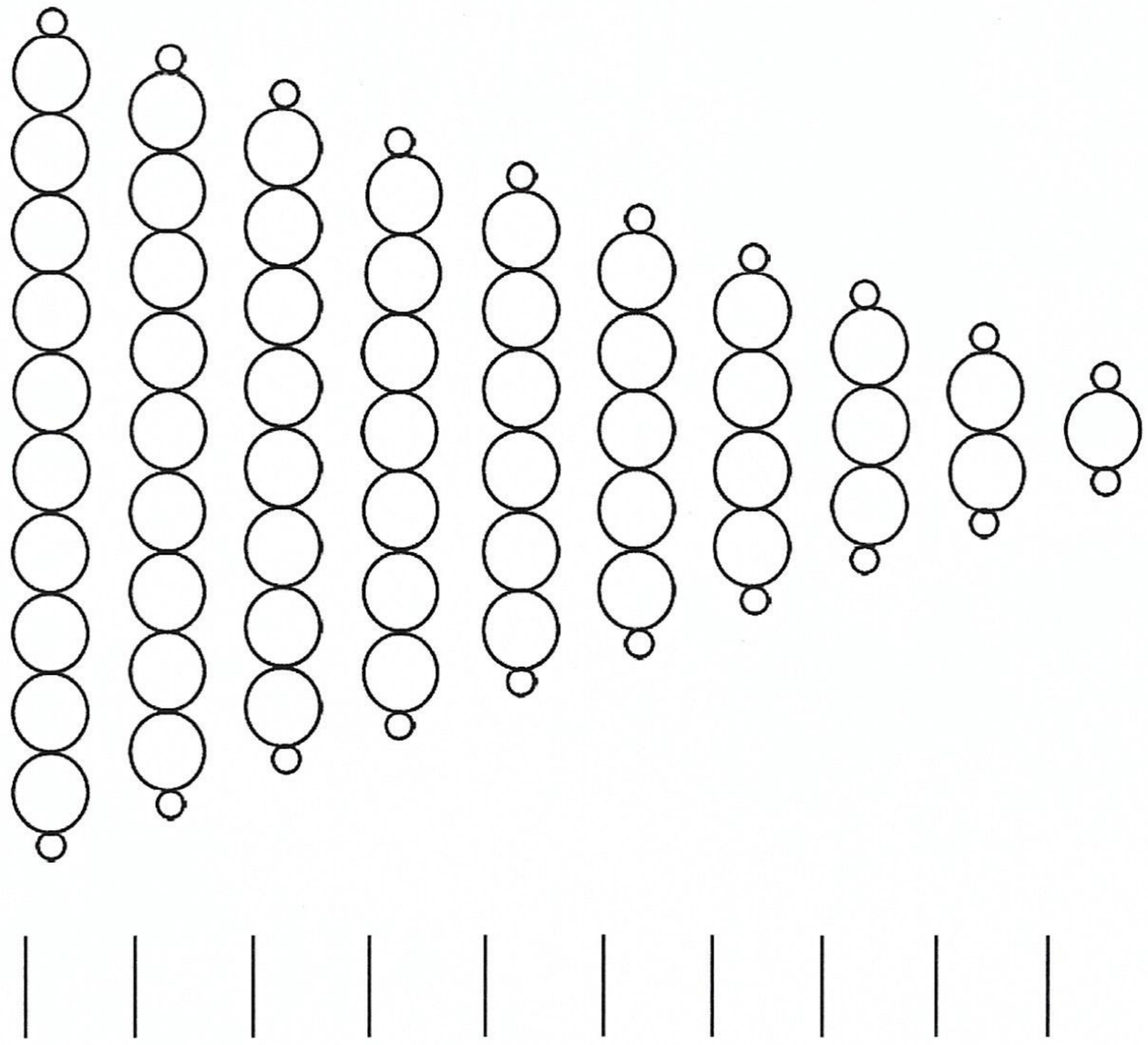

作业编号：1-5-5

作业名称：数与量的对应 - 彩色串珠 - 涂色并写数字（顺序）

使用说明：根据彩色串珠的颜色，为以下空白串珠涂色，并在右侧写下对应的数字。

孩子姓名：_____ 工作日期：_____

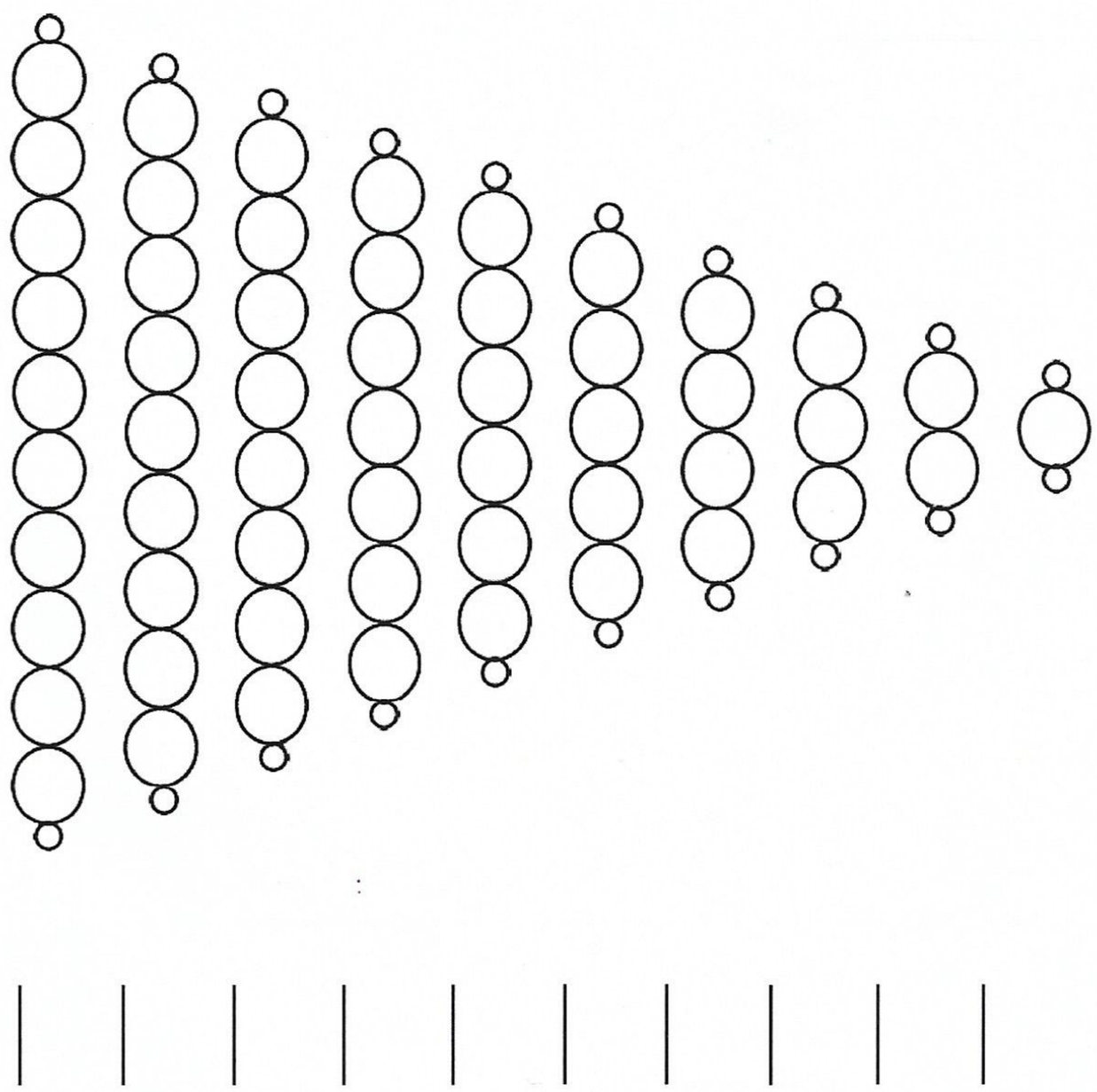

作业编号：1-5-5

作业名称：数与量的对应 - 彩色串珠 - 涂色并写数字 (顺序)

使用说明：根据彩色串珠的颜色，为以下空白串珠涂色，并在右侧写下对应的数字。

孩子姓名：_____ 工作日期：_____

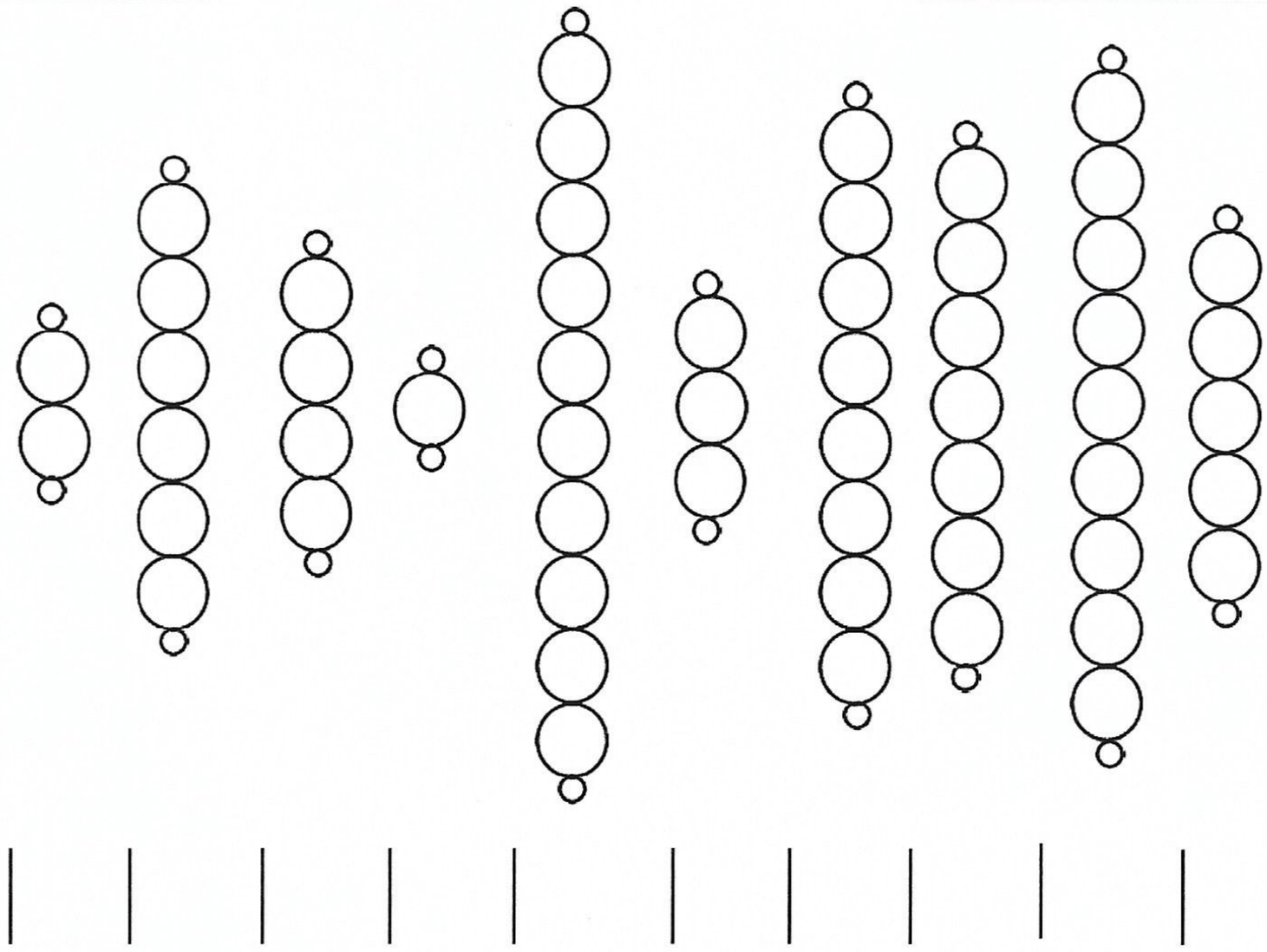

作业编号：1-5-6

作业名称：数与量的对应 - 彩色串珠 - 涂色并写数字（乱序）

使用说明：根据彩色串珠的颜色，为以下空白串珠涂色，并在右侧写下对应的数字。

孩子姓名：_____ 工作日期：_____

作业编号：1-5-6

作业名称：数与量的对应 - 彩色串珠 - 涂色并写数字（乱序）

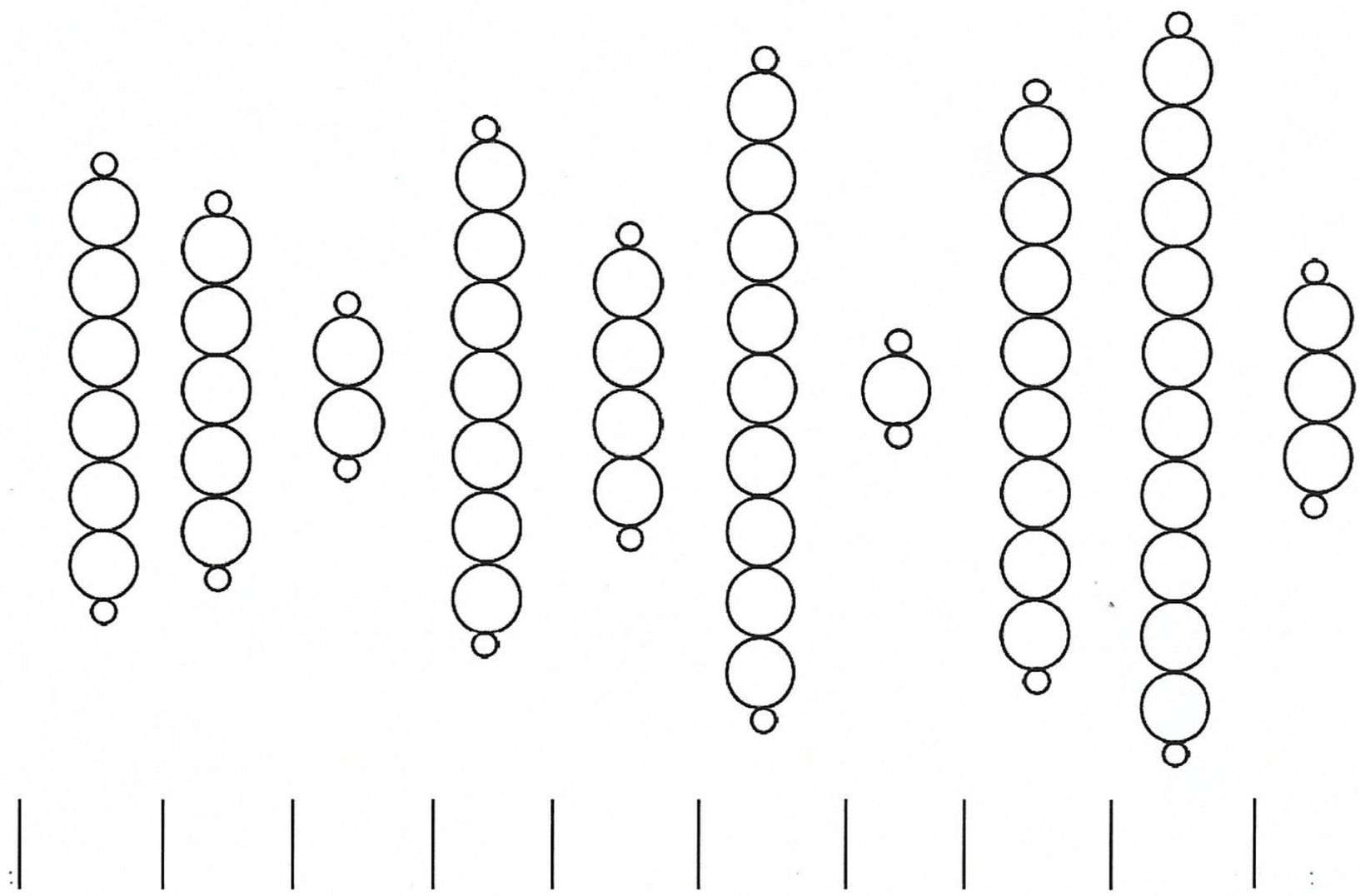

使用说明：为以下串珠涂色，并在右侧写下对应的数字

孩子姓名：_____ 工作日期：_____

作业编号：1-5-7

作业名称：数与量的对应 - 彩色串珠 - 比大小（2）

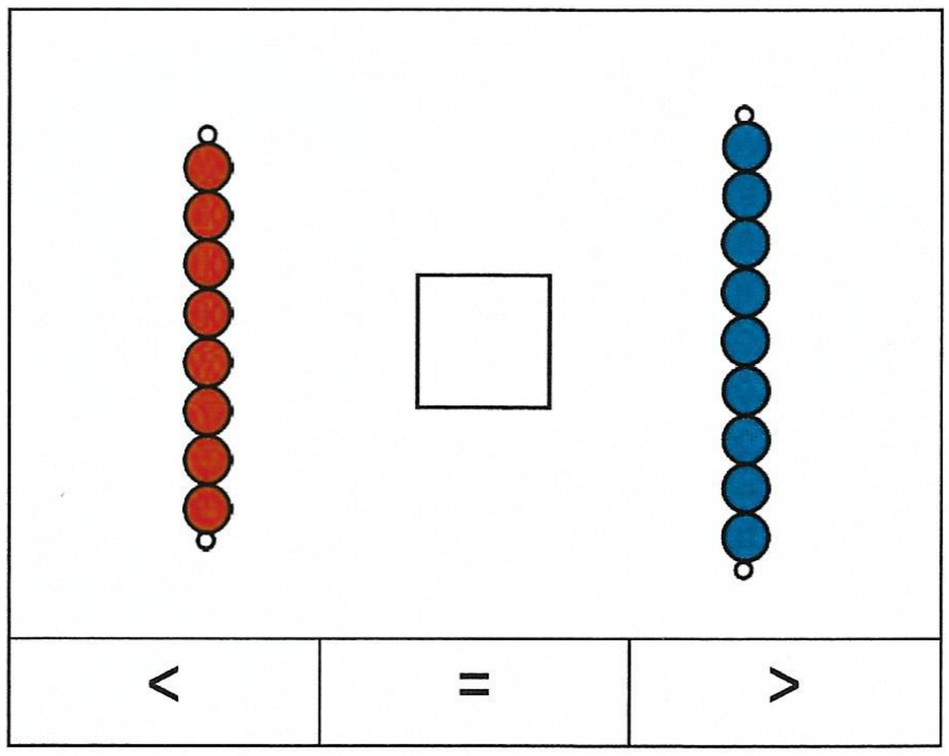

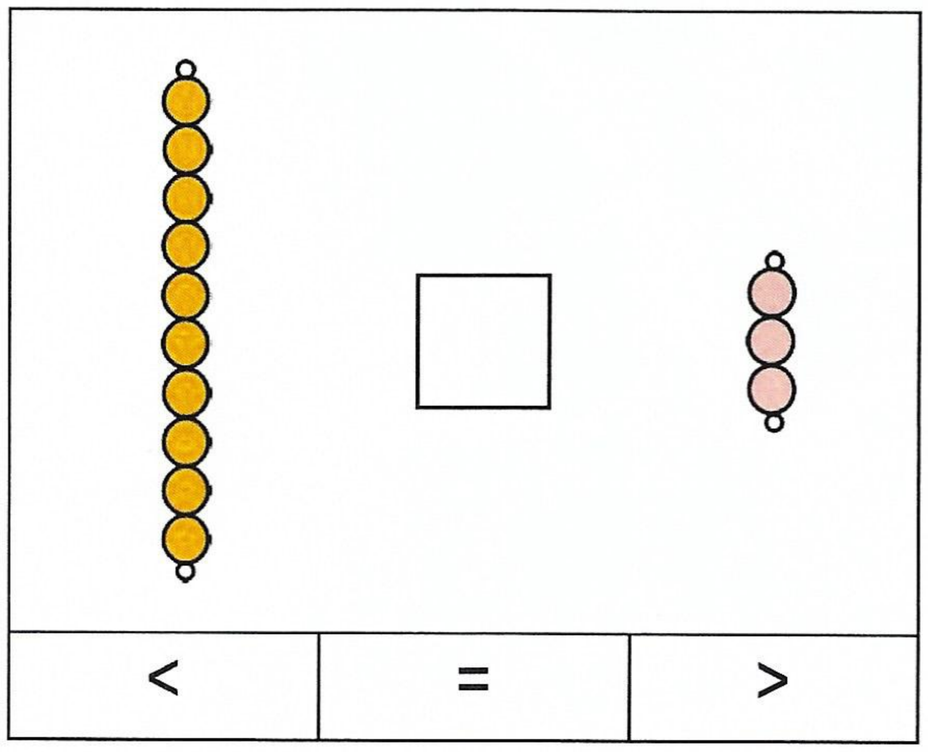

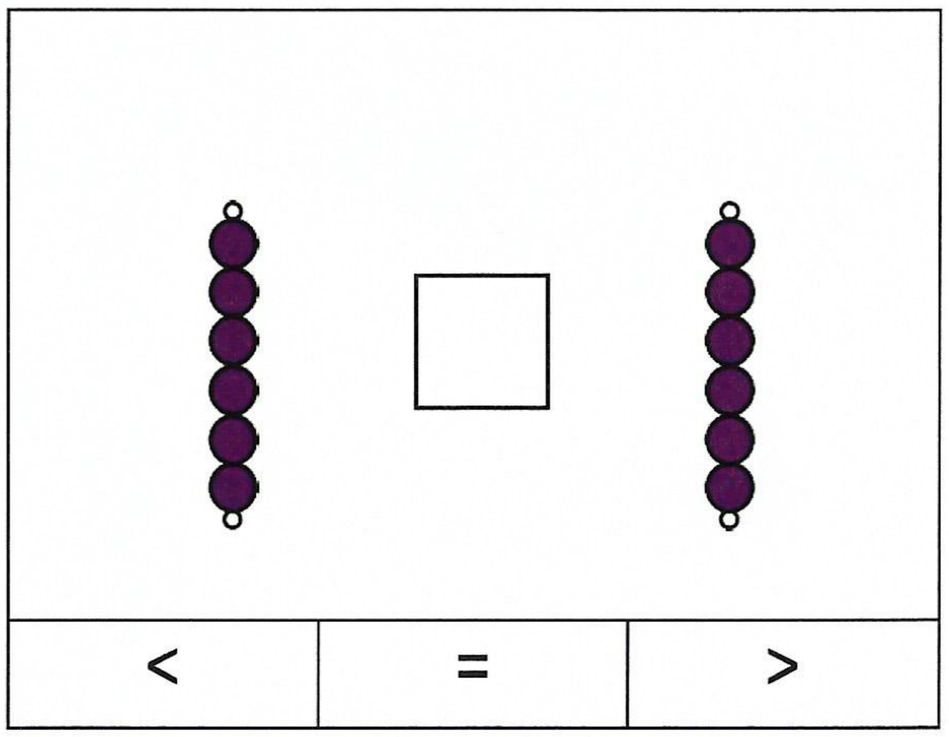

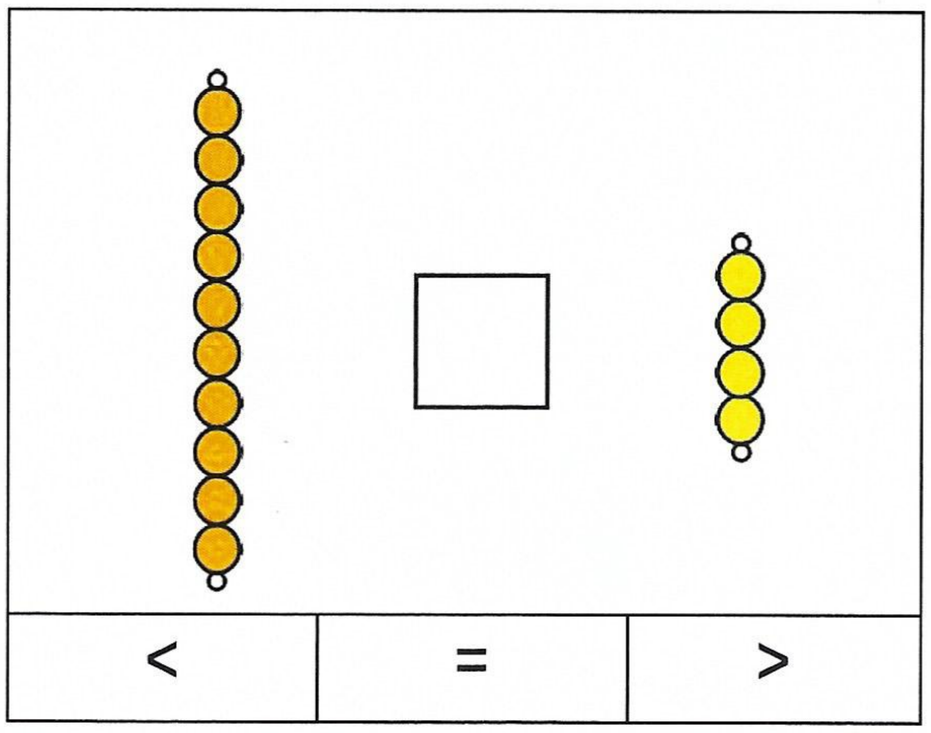

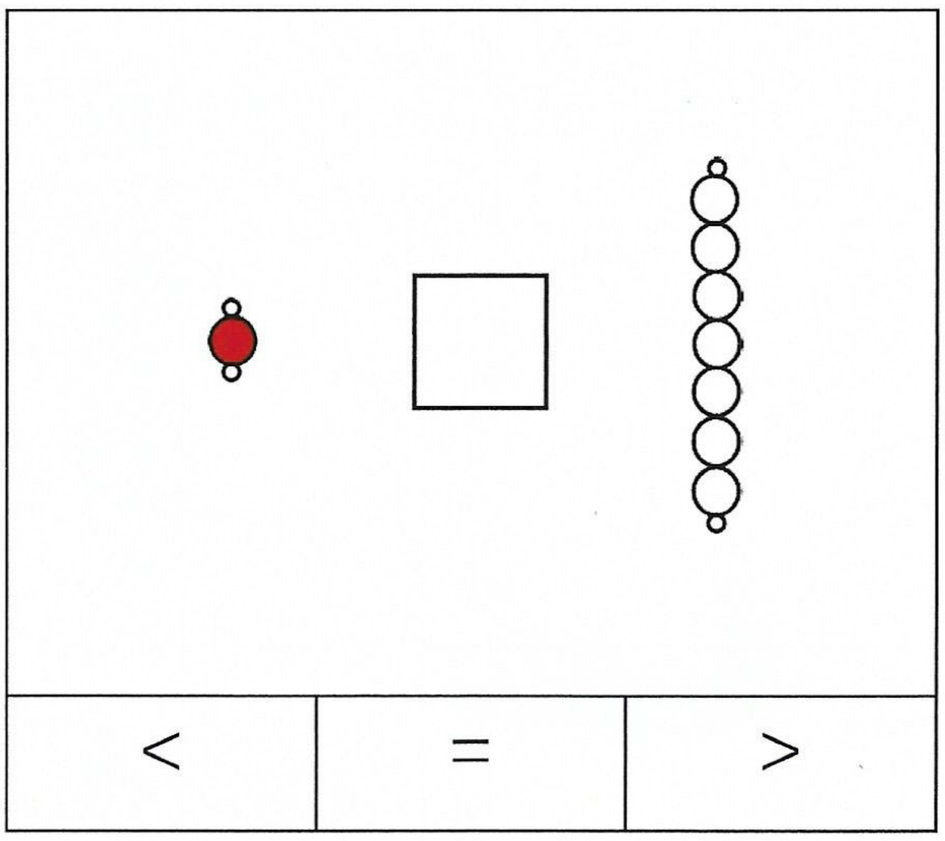

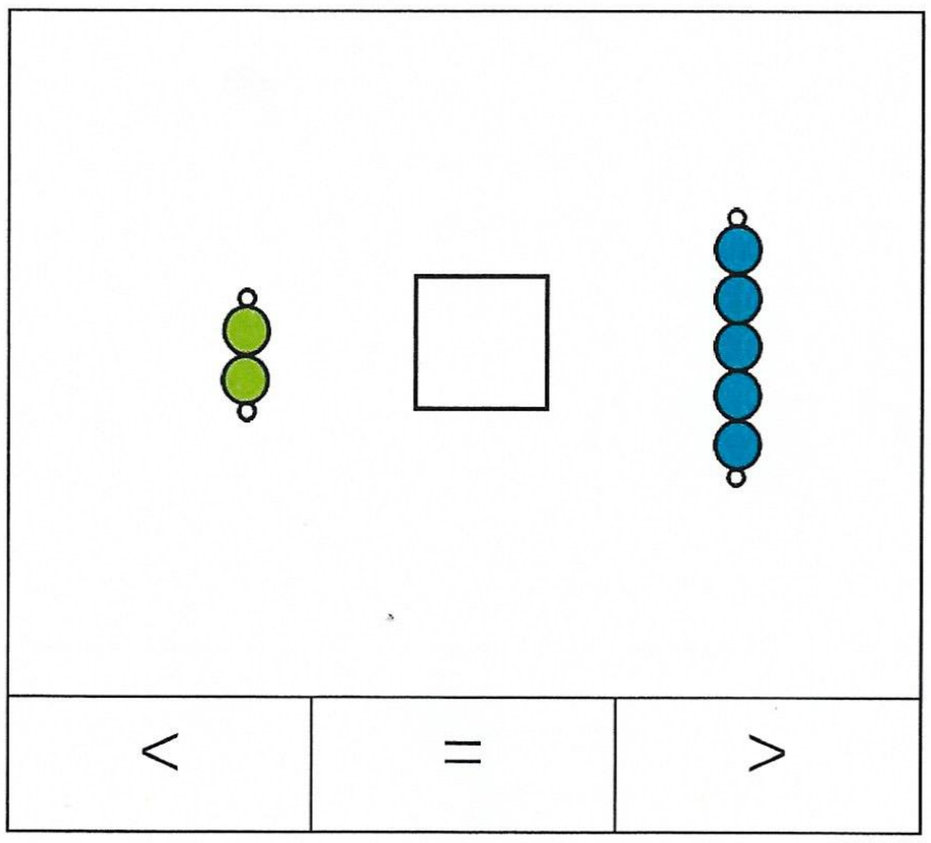

使用说明：比较两个串珠的大小，填上正确的符号。

备注：孩子需先了解大于、等于和小于符号的意义。

孩子姓名：_____ 工作日期：_____

作业编号：1-5-7

作业名称：数与量的对应 - 彩色串珠 - 比大小（3）

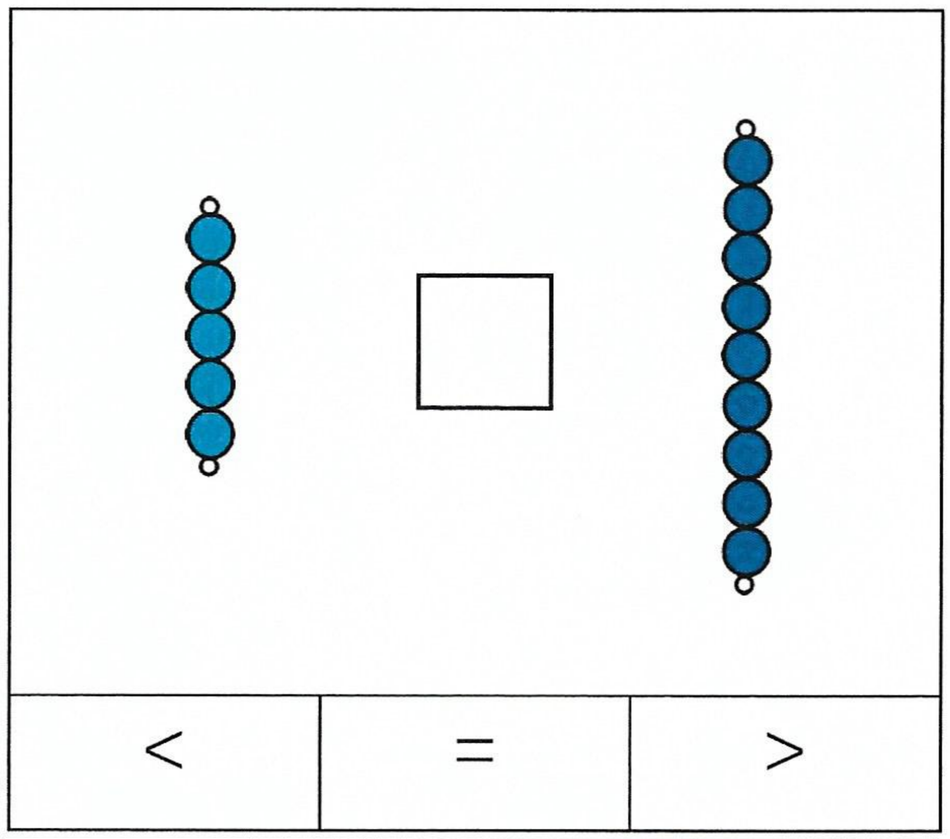

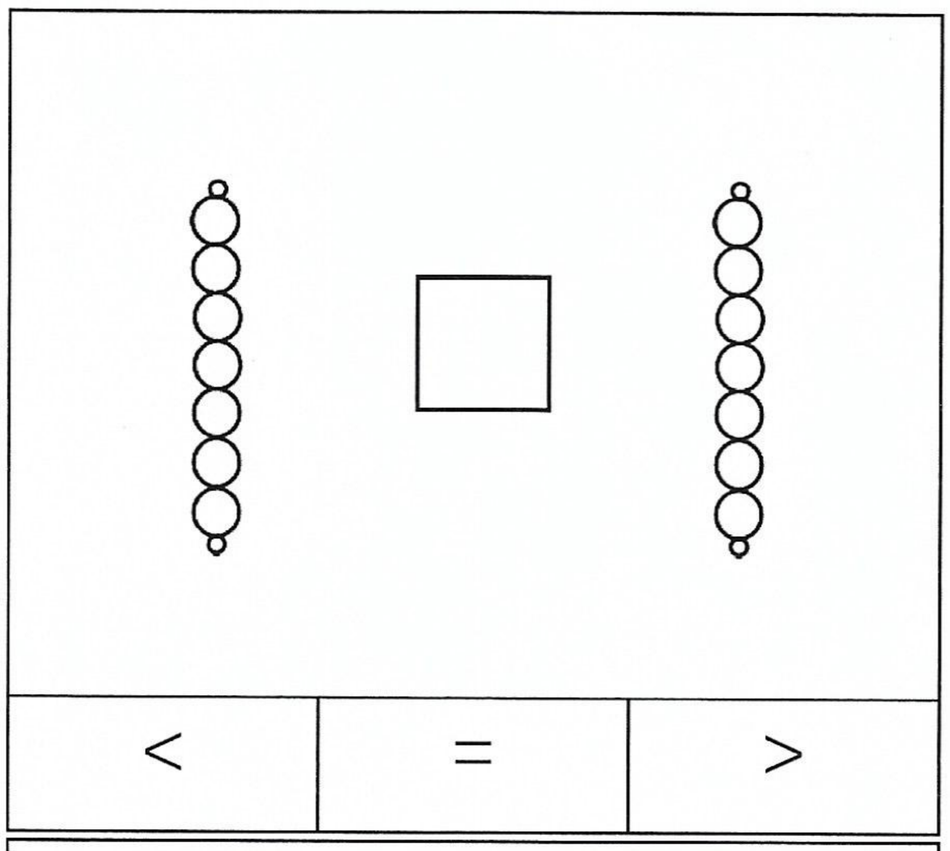

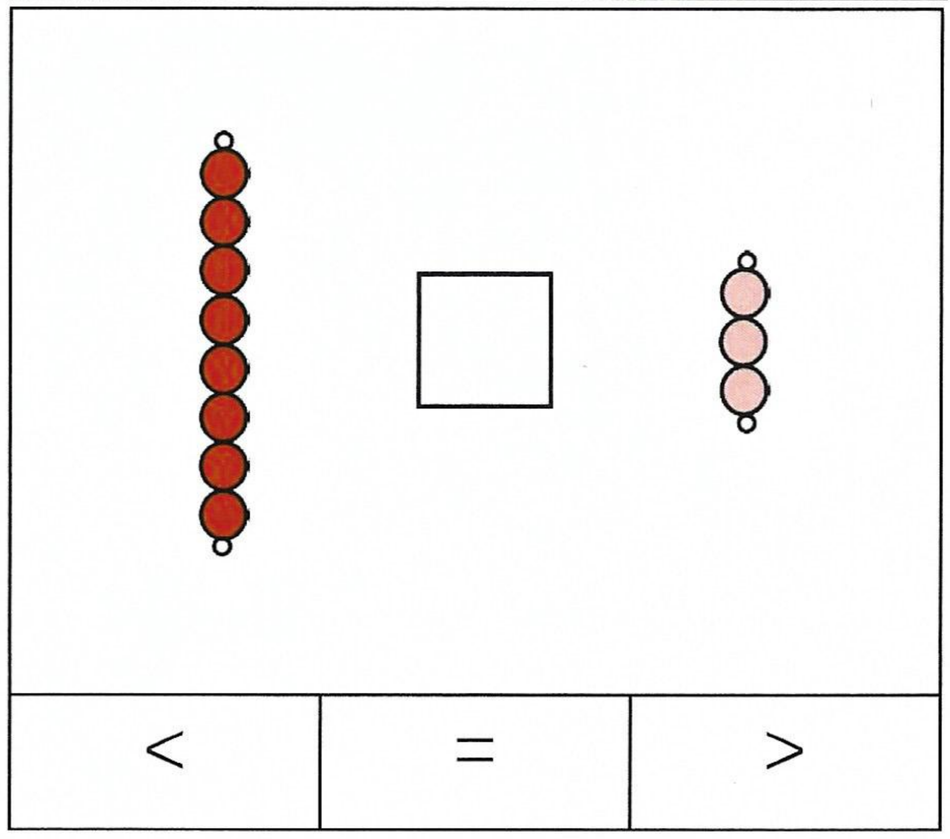

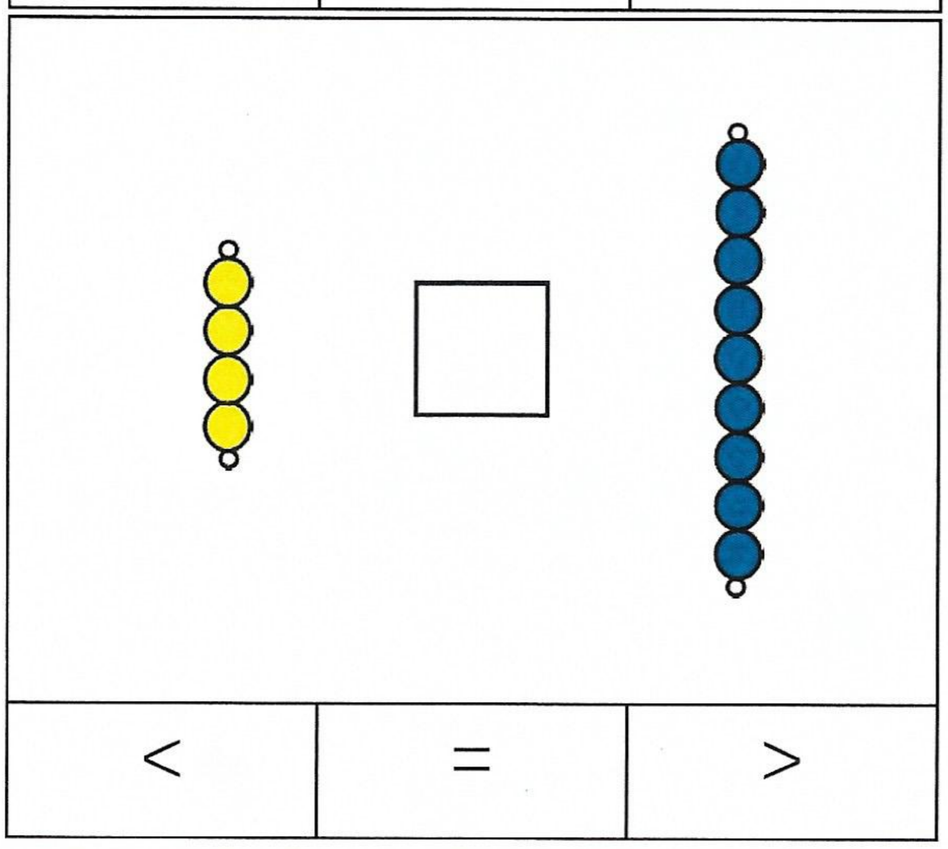

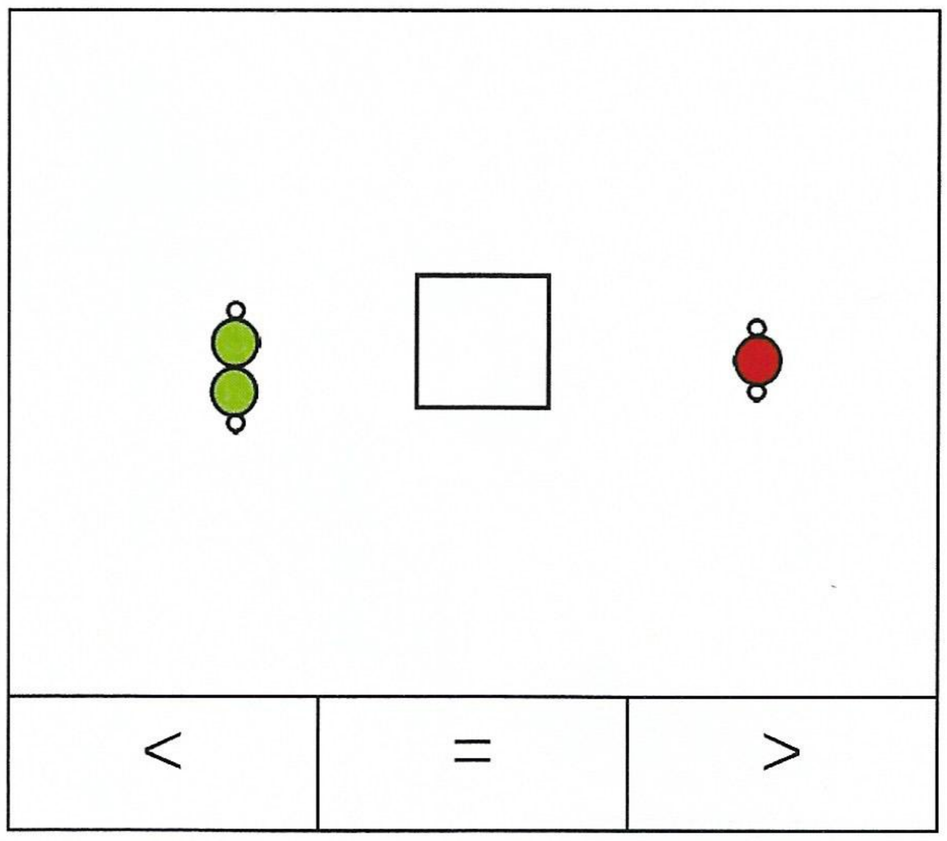

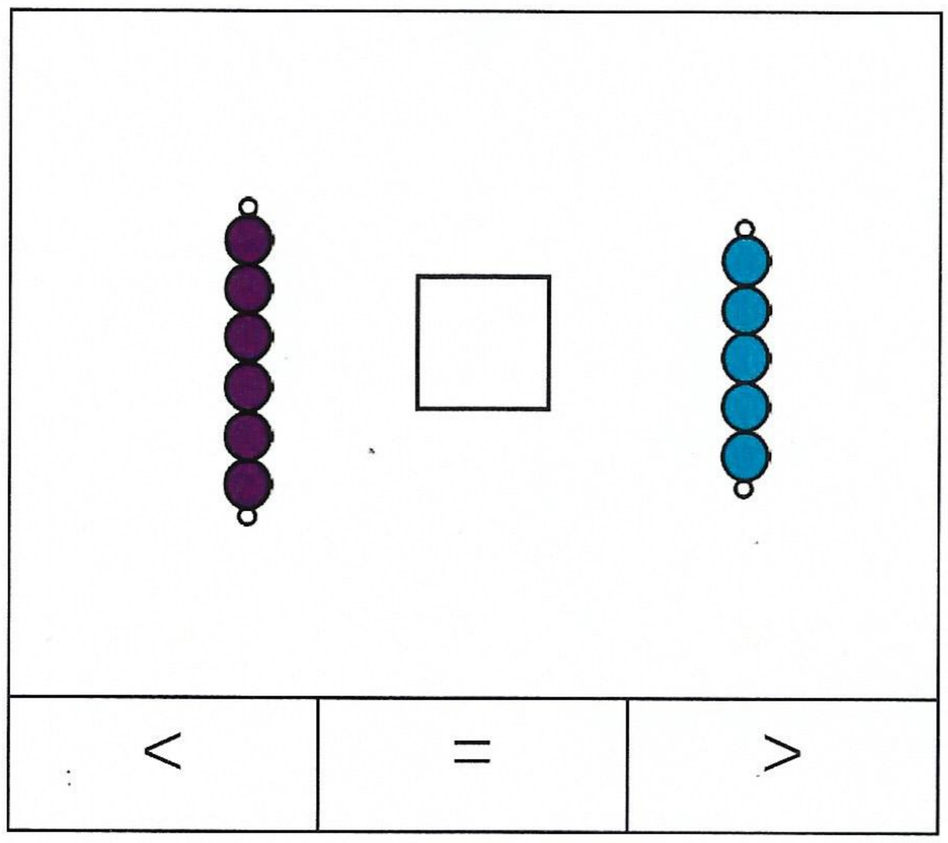

使用说明：比较两个串珠的大小，填上正确的符号。

备注：孩子需先了解大于、等于和小于符号的意义

孩子姓名：_____ 工作日期：_____

作业 1-5-7 的错误控制卡（1）

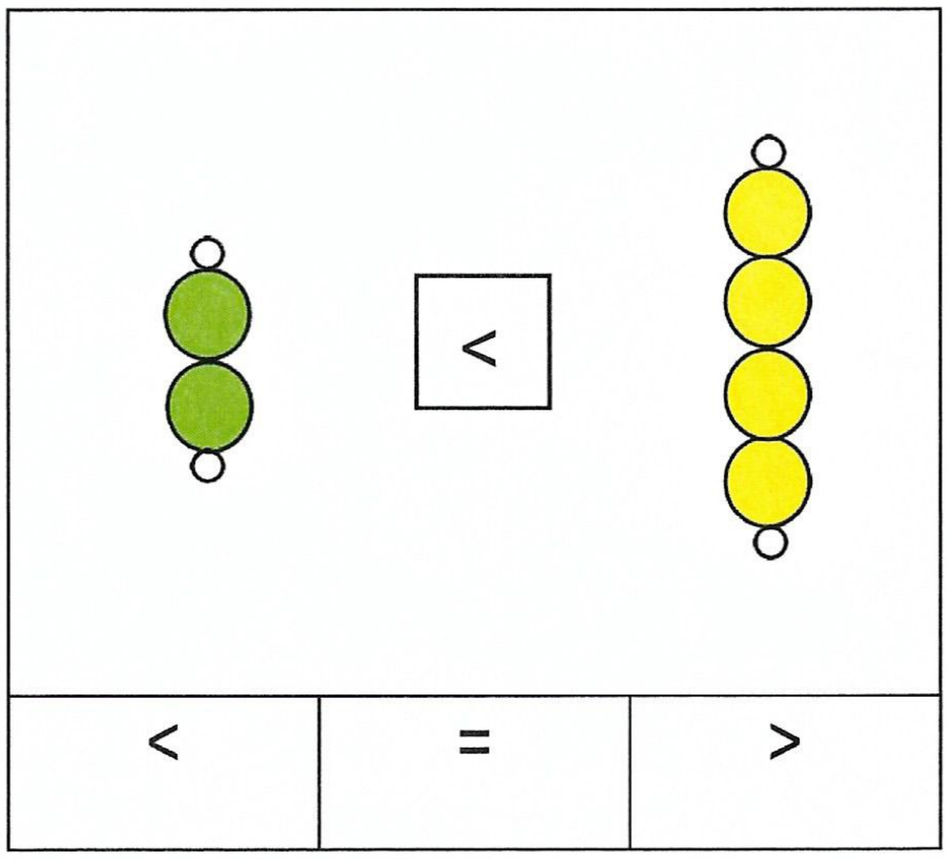

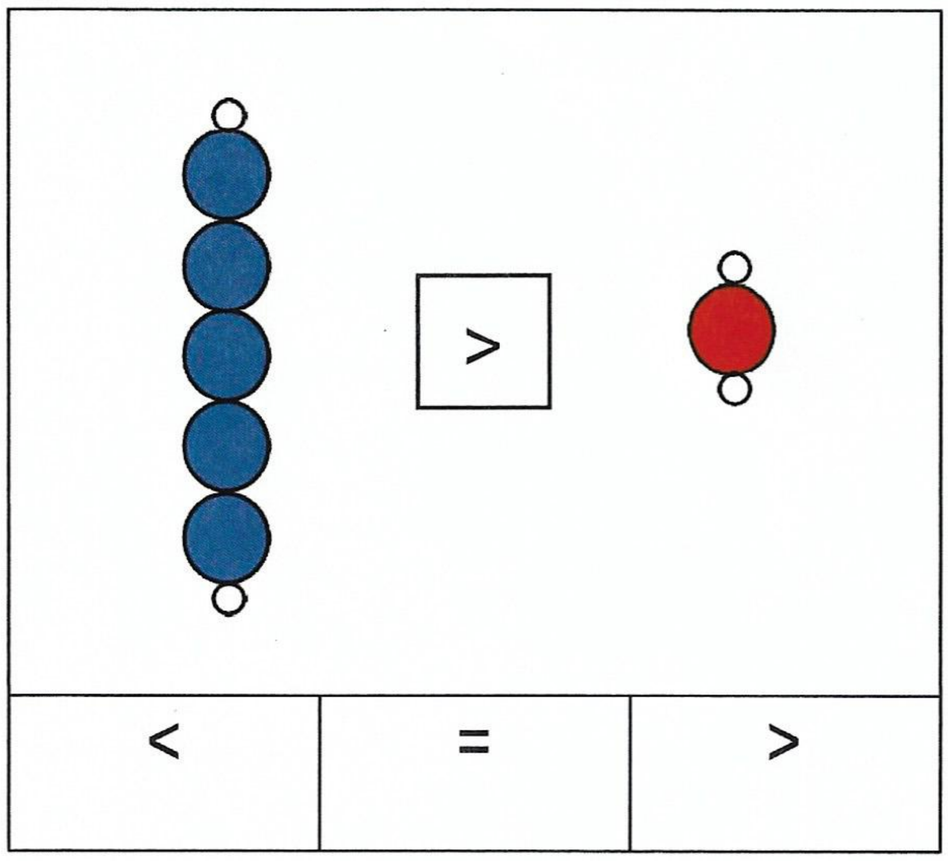

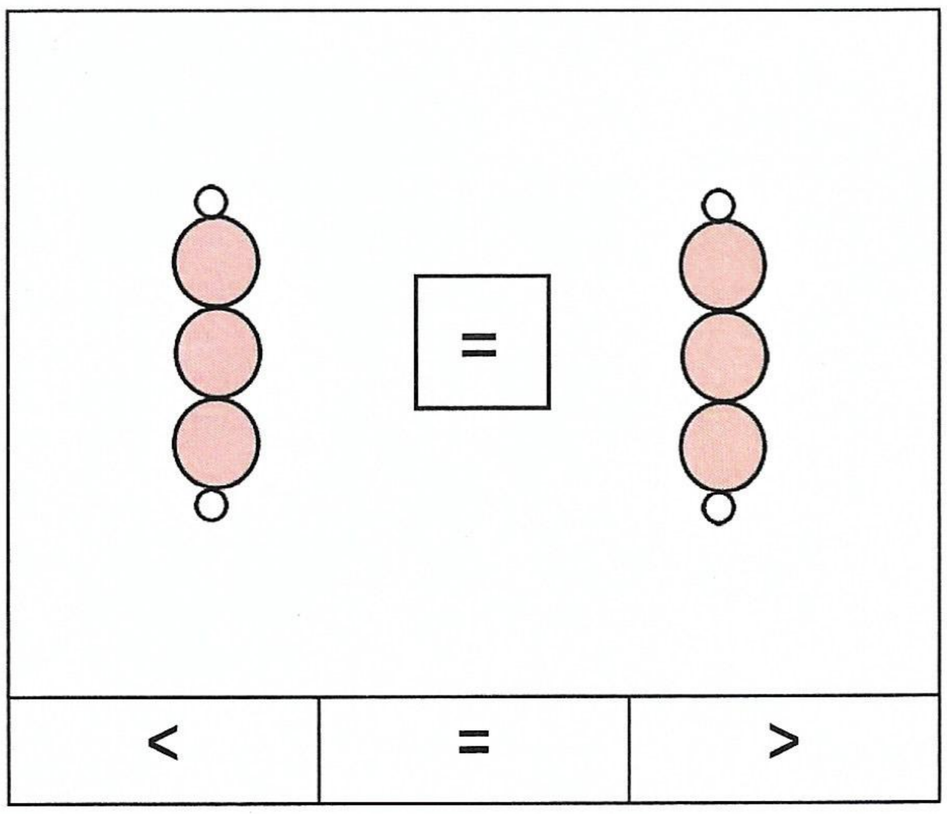

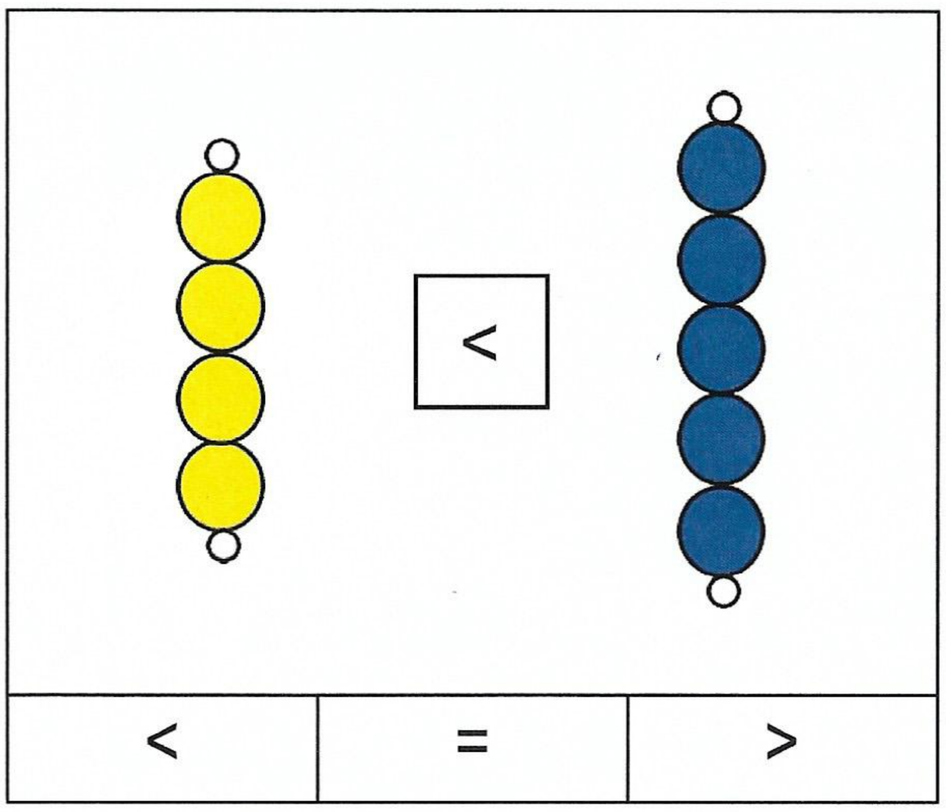

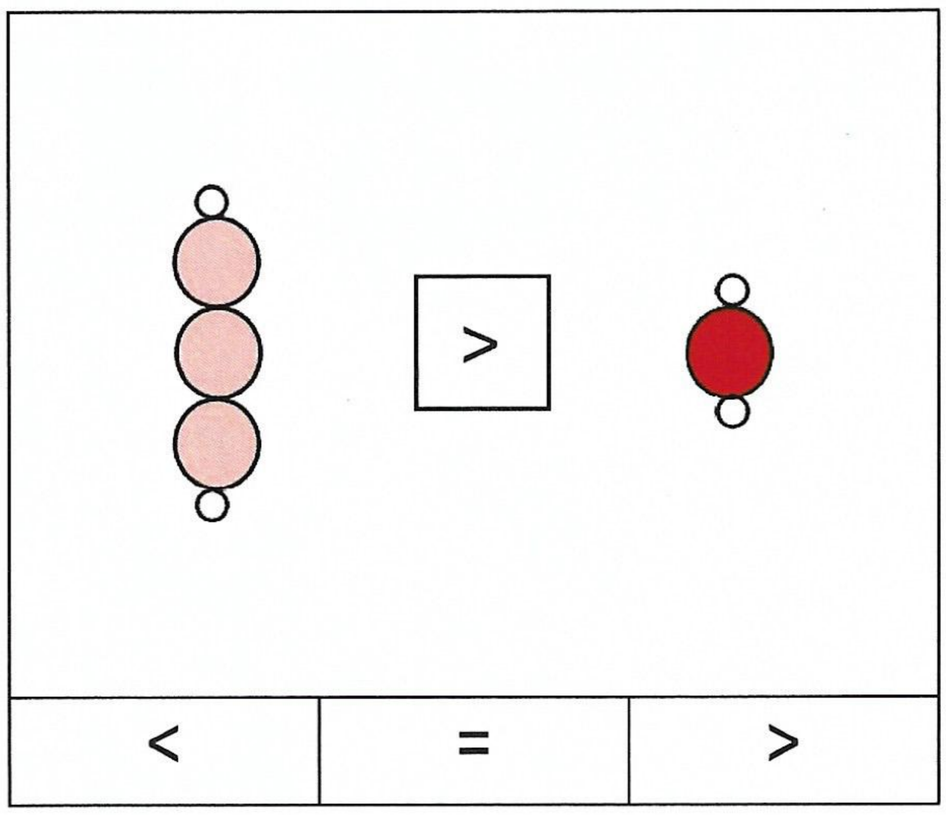

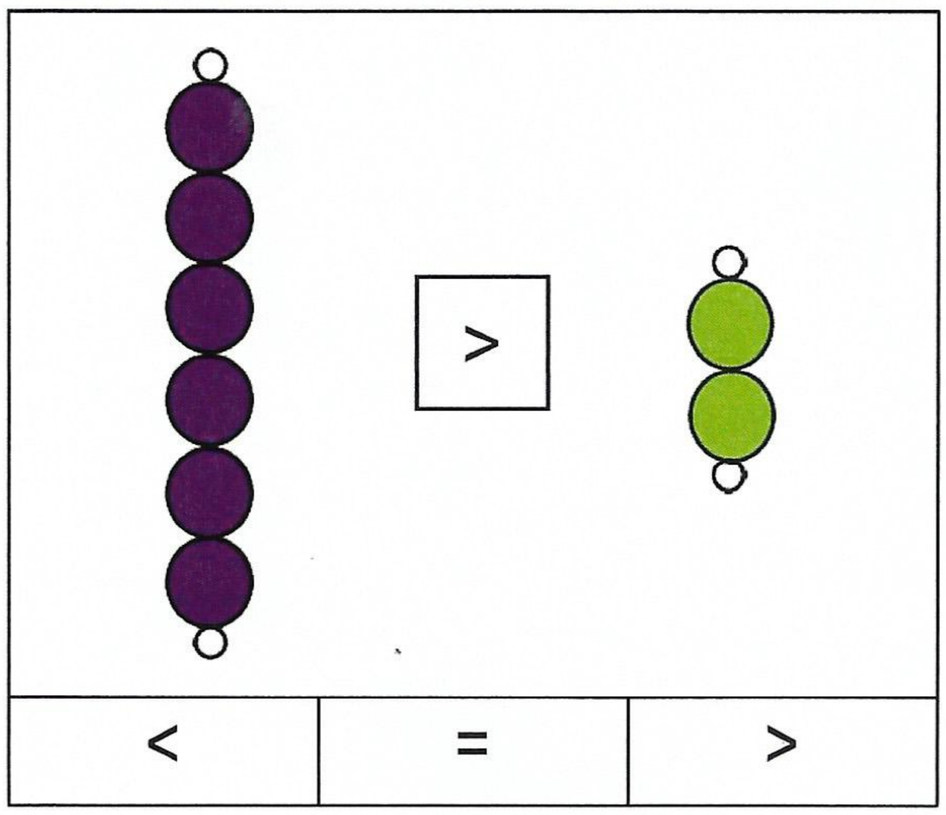

作业 1-5-7 的错误控制卡（2）

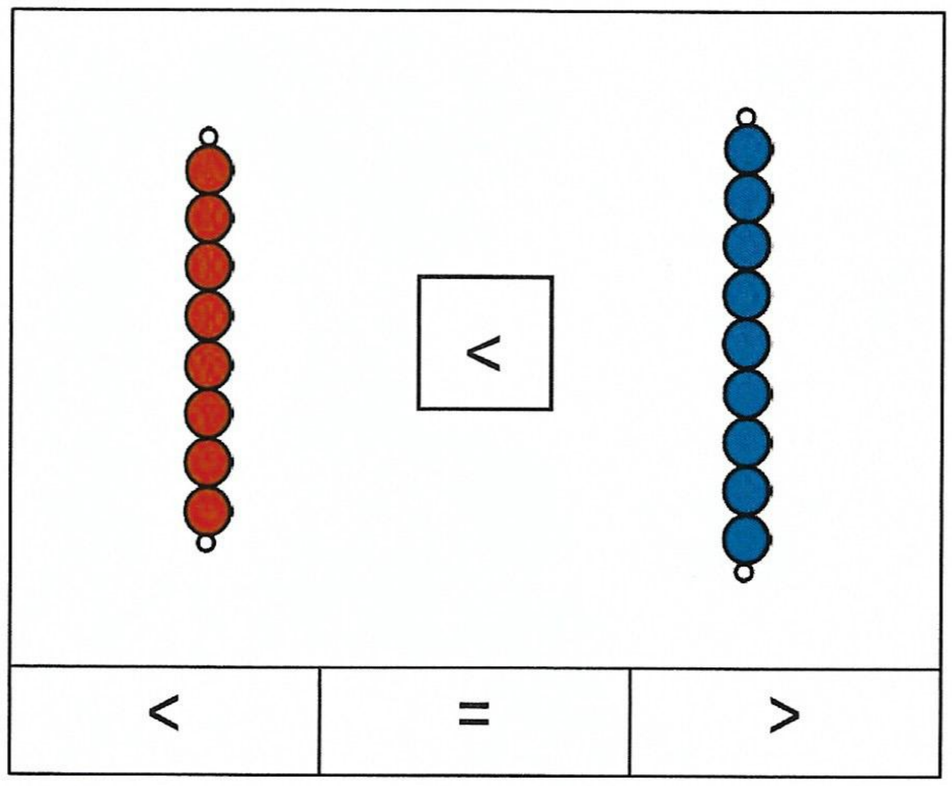

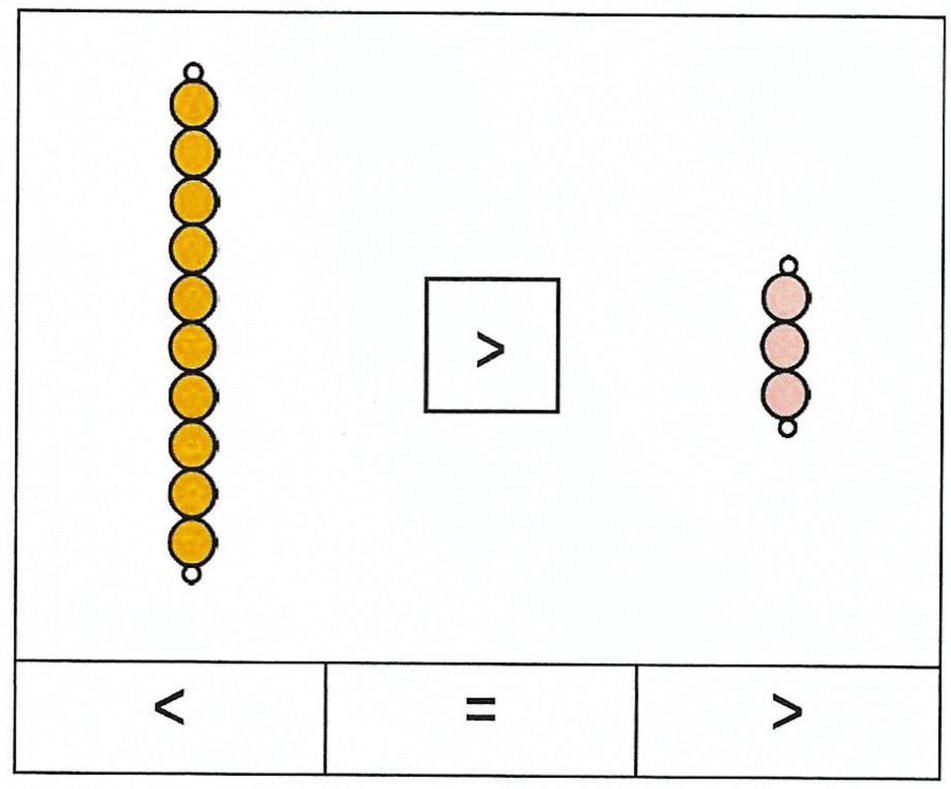

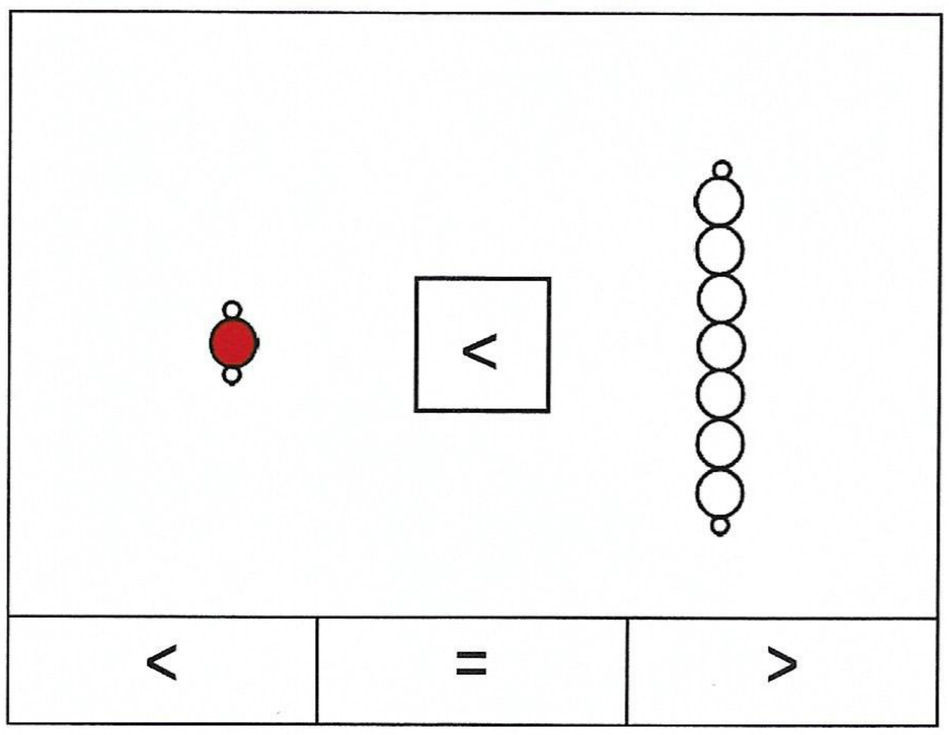

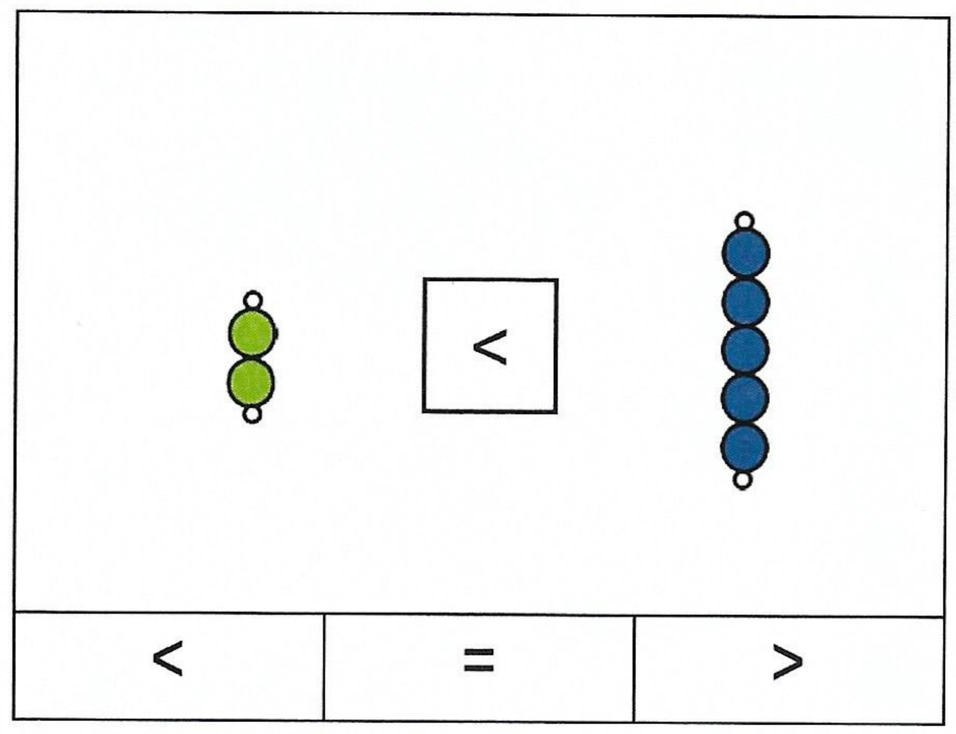

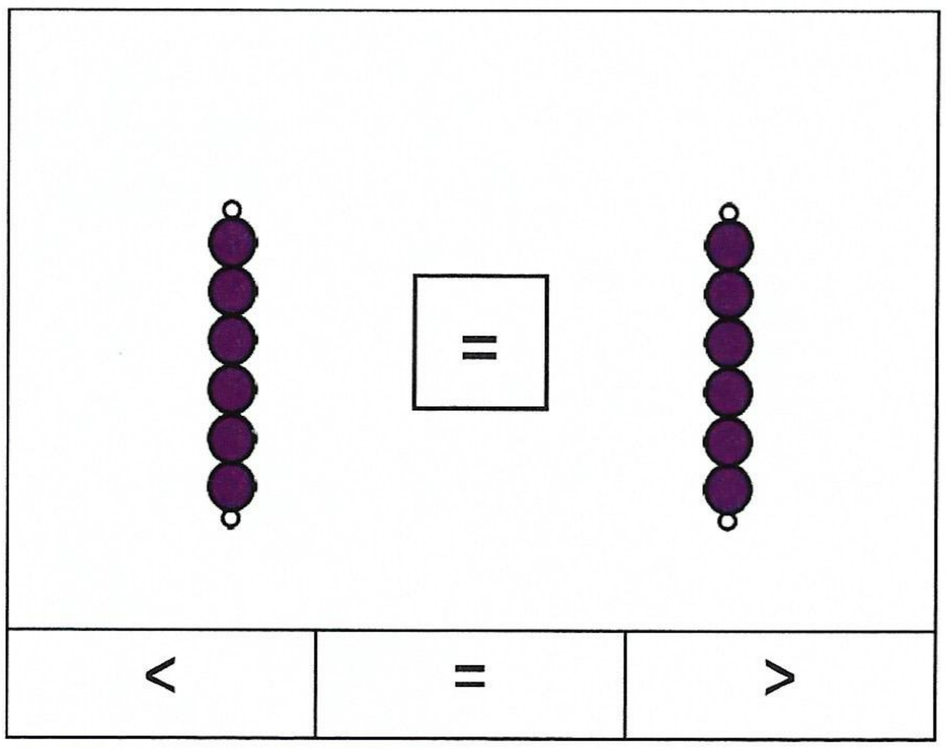

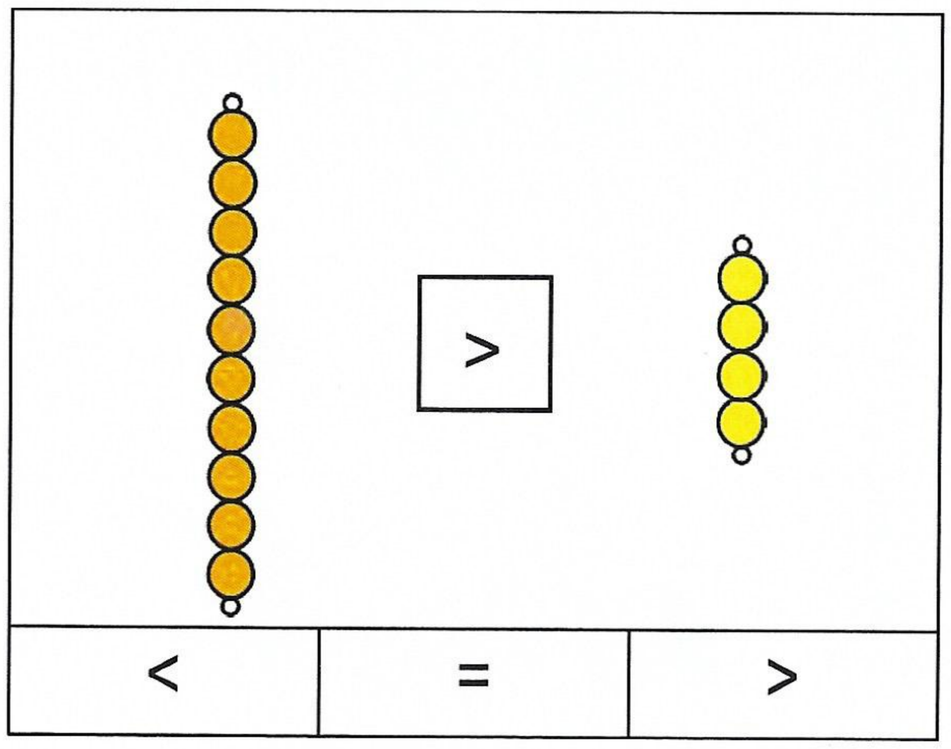

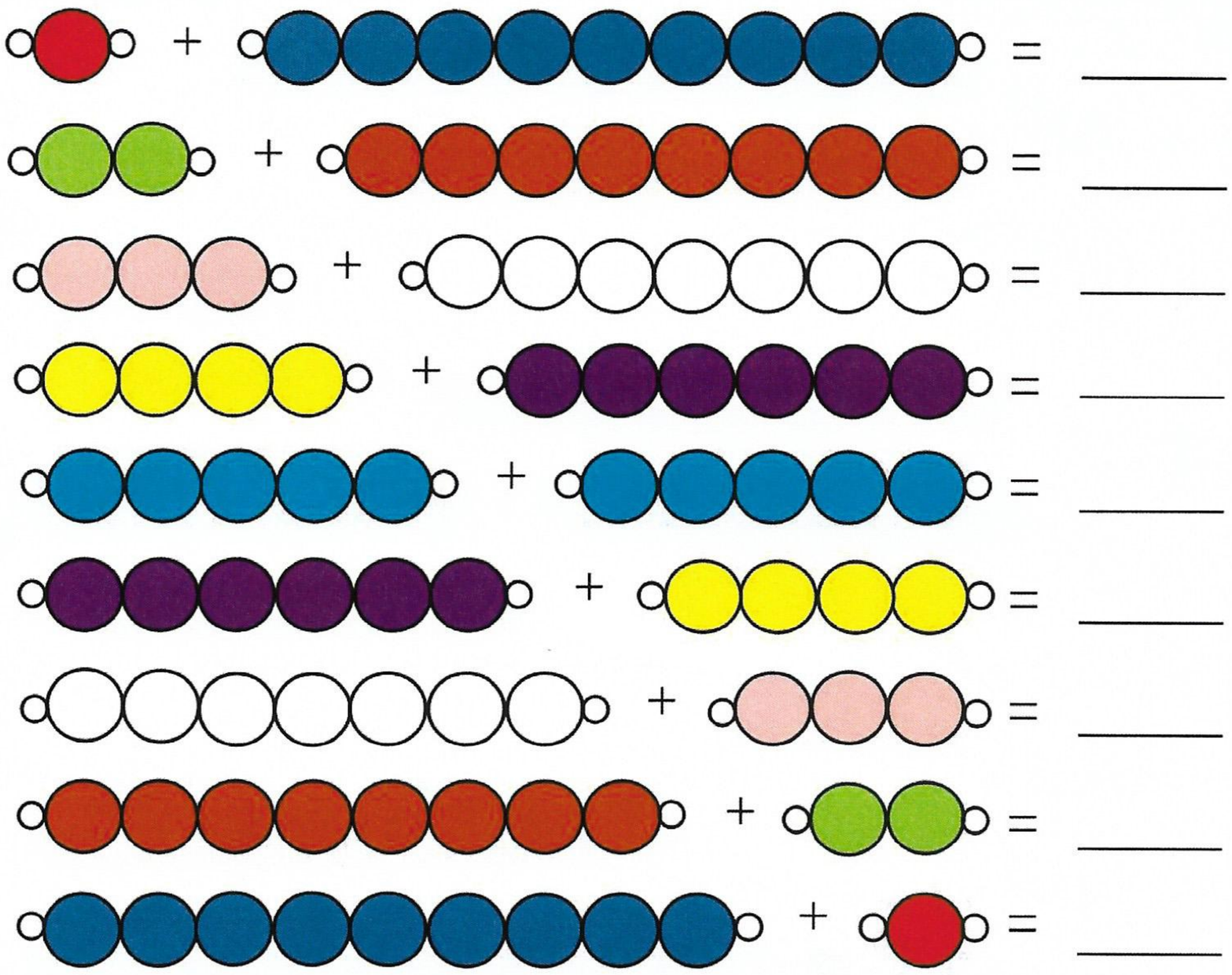

作业编号：1-5-8

作业名称：数与量的对应 - 彩色串珠 - 合十加法（顺序）

使用说明：将两串珠相加的结果写在等号右边。

备注：孩子需有金色串珠不进位加法的练习基础，且认识加法的相关符号。

孩子姓名：_____ 工作日期：_____

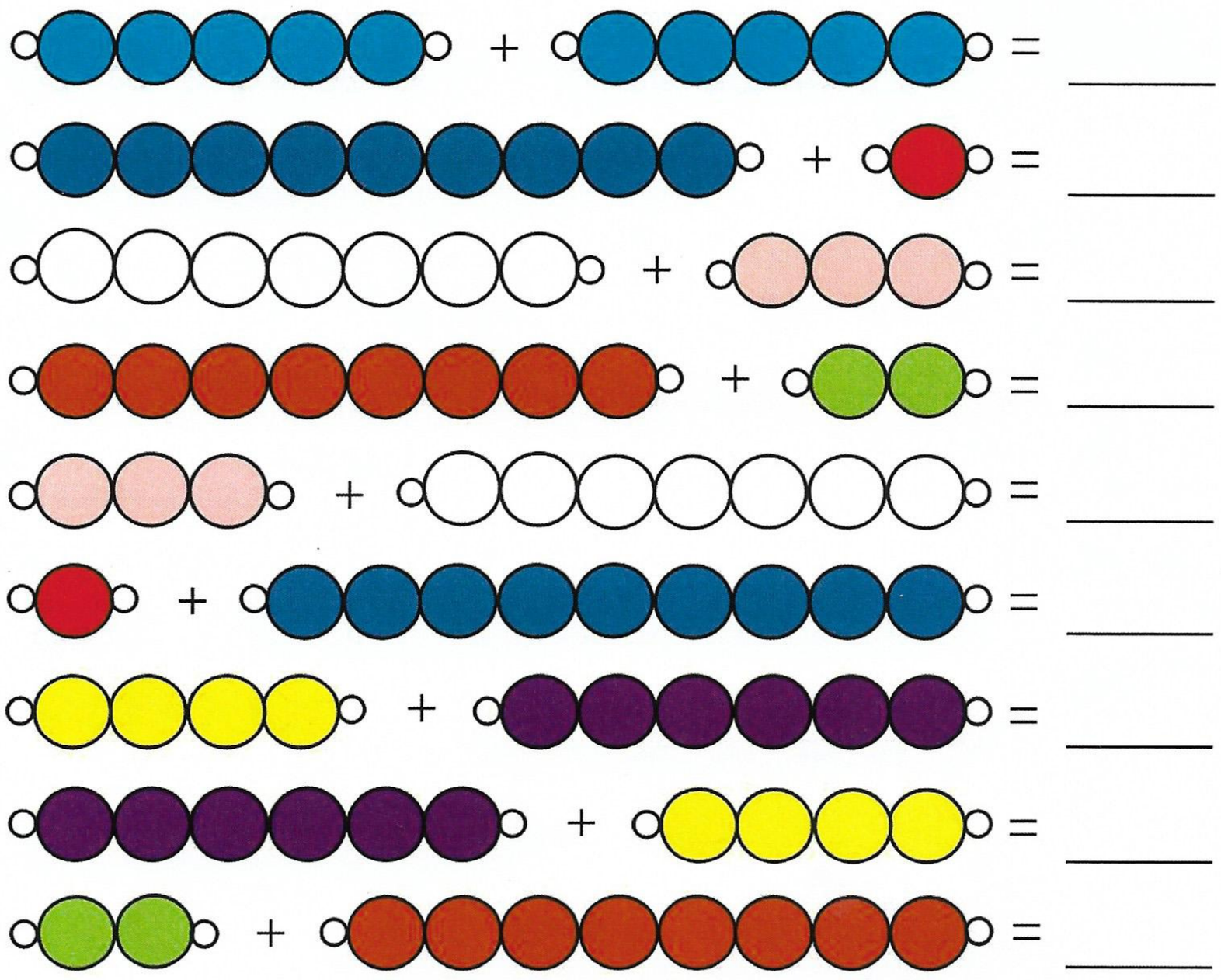

作业编号：1-5-9

作业名称：数与量的对应 - 彩色串珠 - 合十加法（乱序）

使用说明：将两串珠相加的结果写在等号右边。

备注：孩子需有金色串珠不进位加法的练习基础，且认识加法的相关符号。

孩子姓名：_____ 工作日期：_____

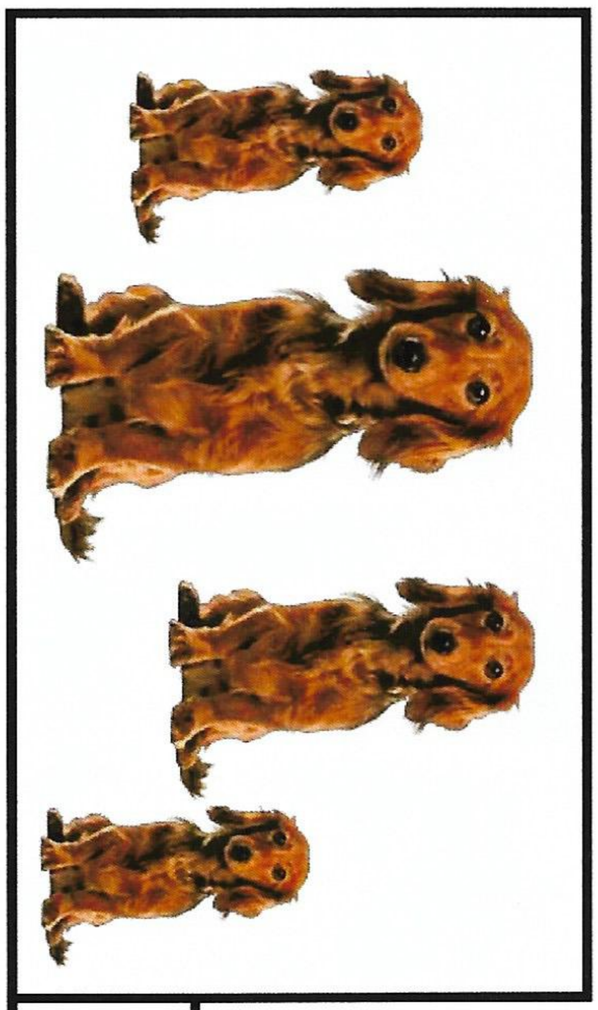

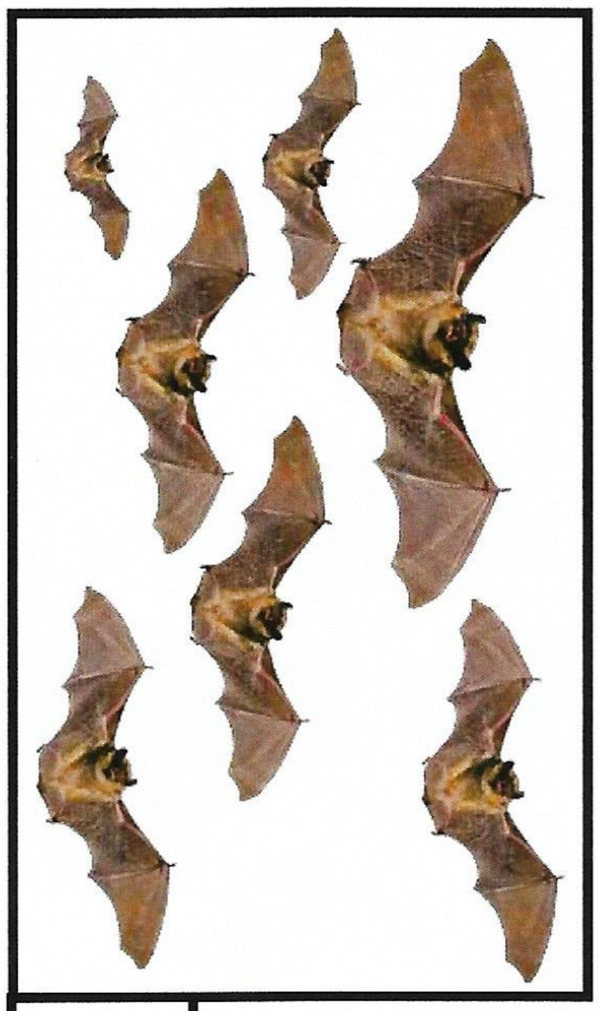

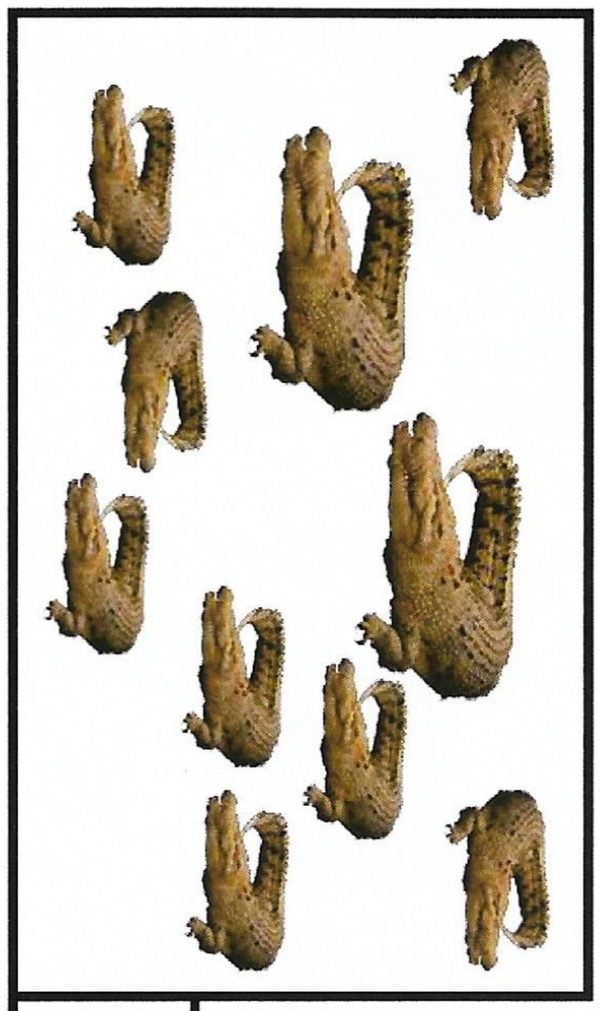

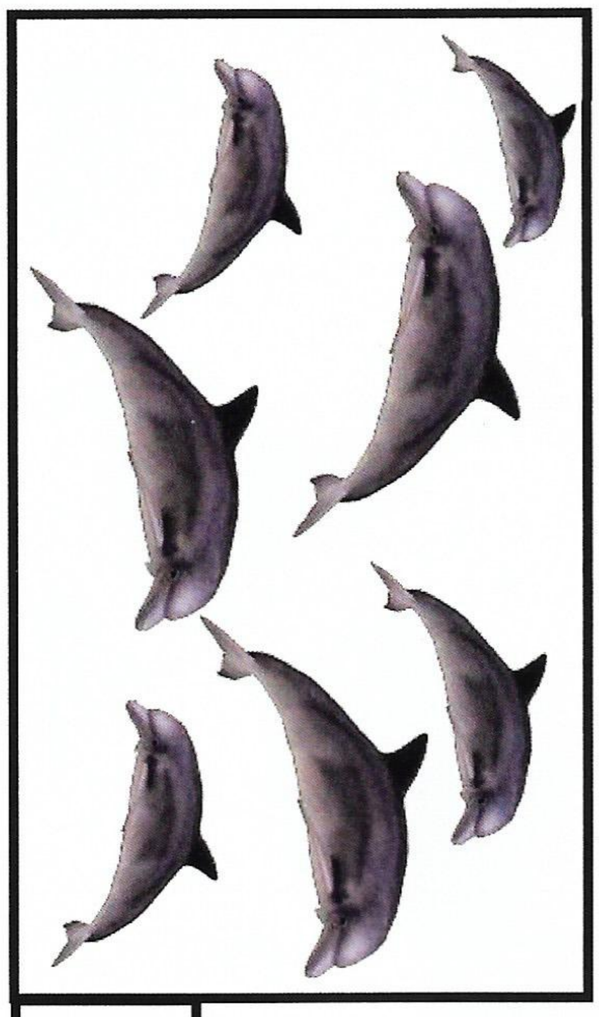

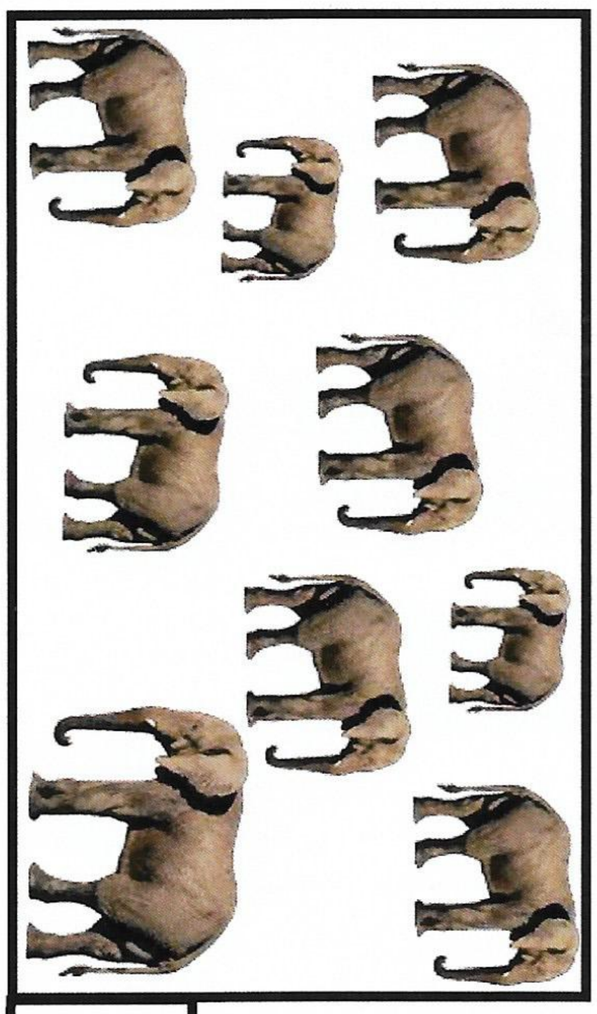

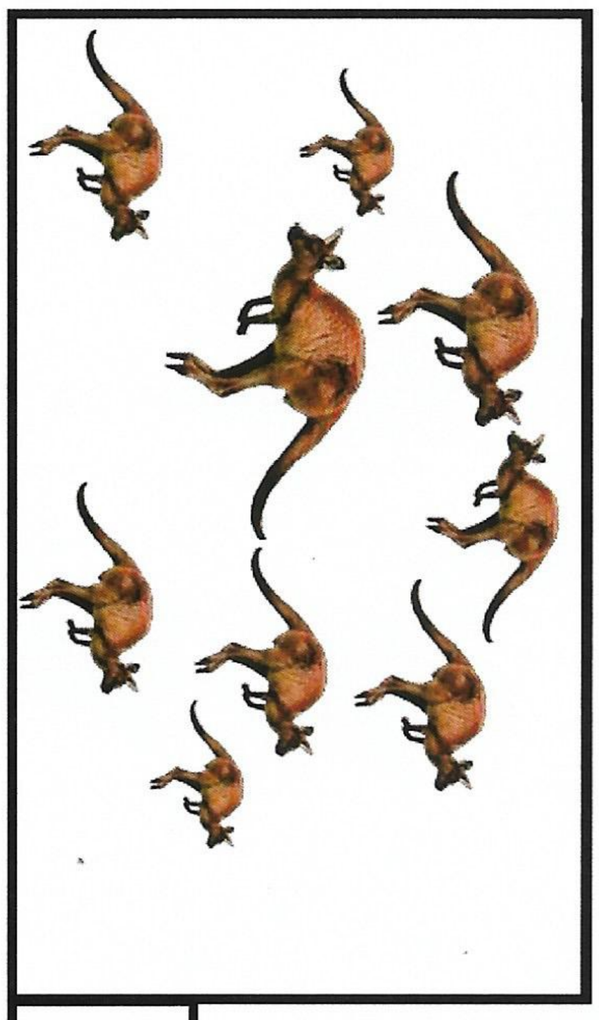

作业编号：1 - 6

作业名称：数与量的对应 - 10 以内的趣味数数练习（1）

使用说明：数一数大方框内的动物数量，在小方框里写下对应的数字。

孩子姓名：_____　　工作日期：_____

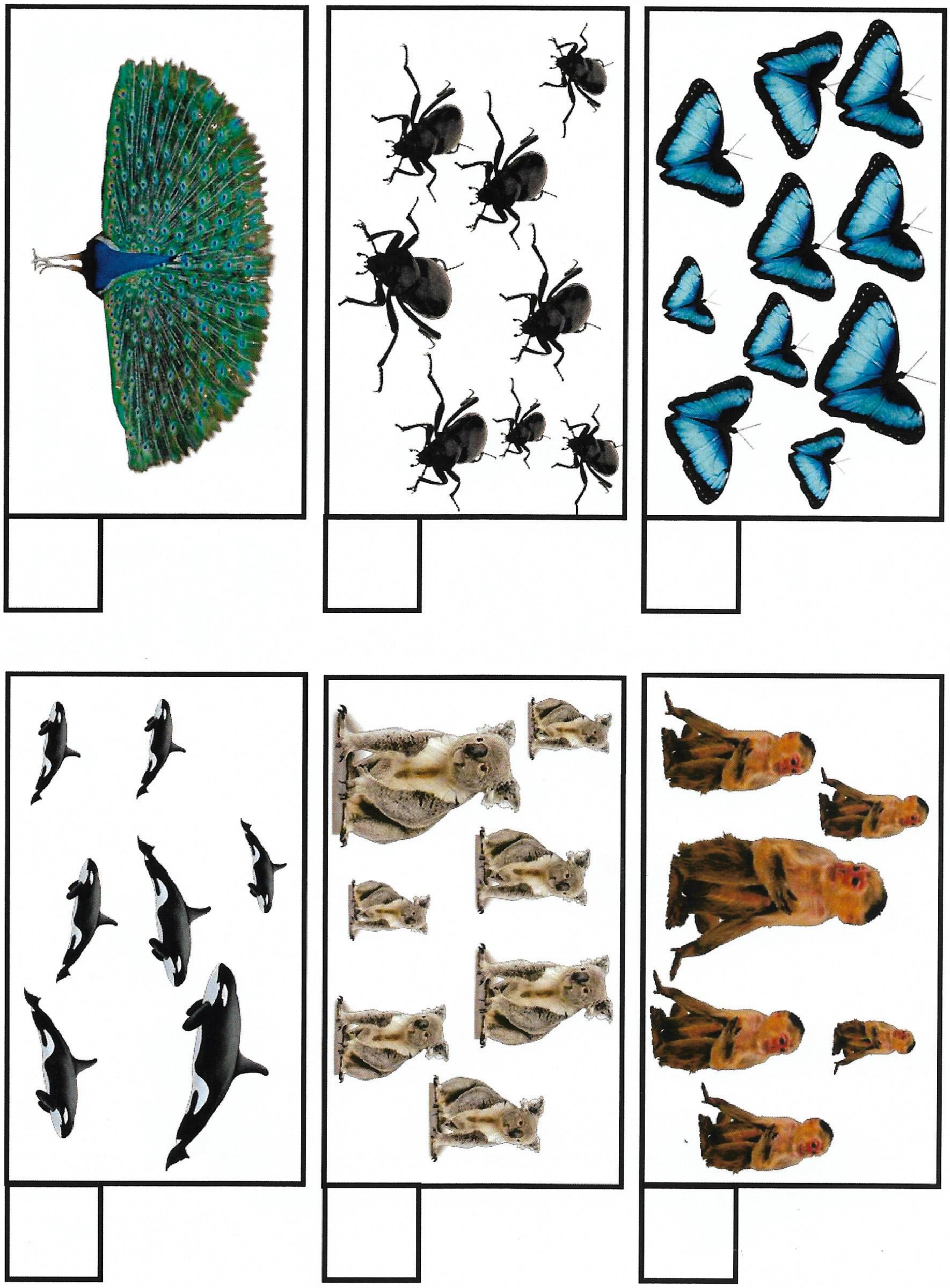

作业编号：1 - 6

作业名称：数与量的对应 - 10 以内的趣味数数练习（2）

使用说明：数一数大方框内的动物数量，在小方框里写下对应的数字。

孩子姓名：_____　　工作日期：_____

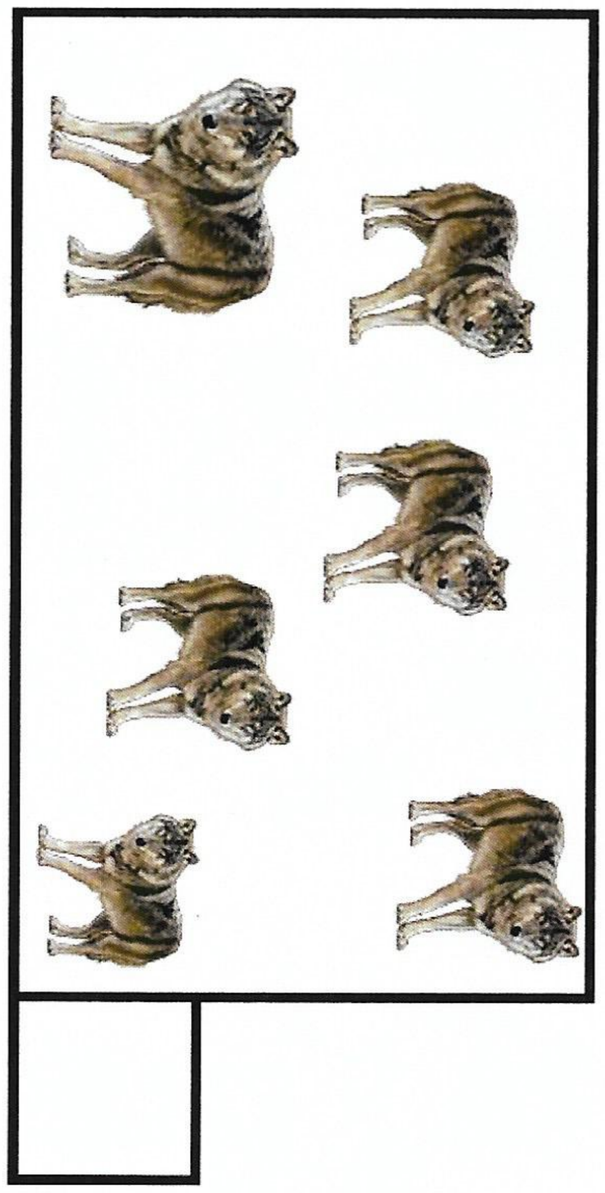

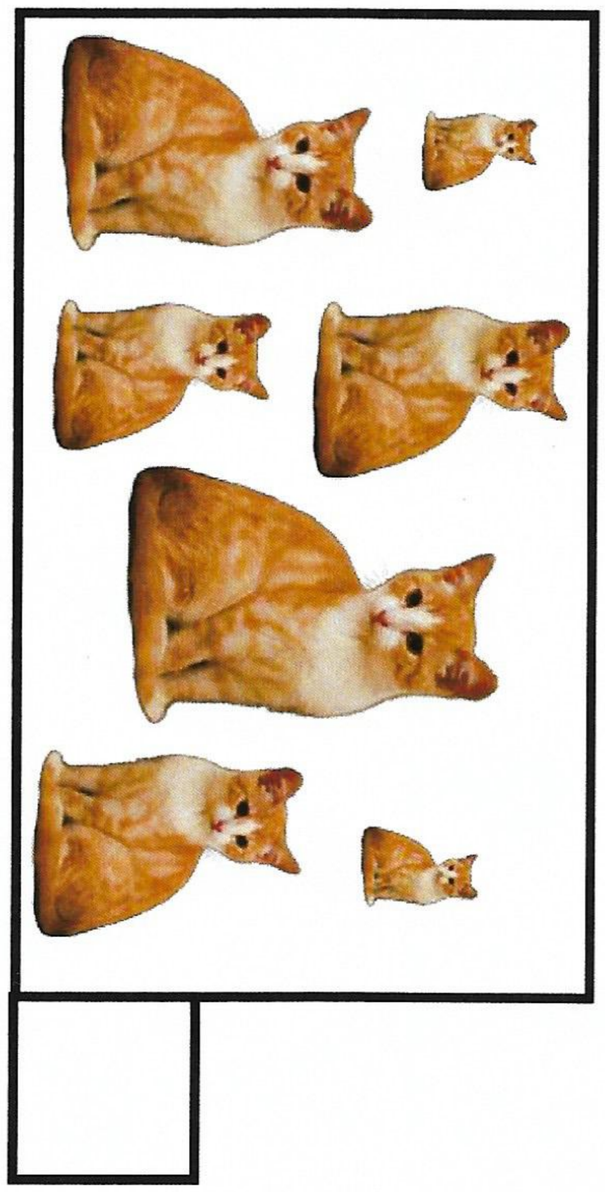

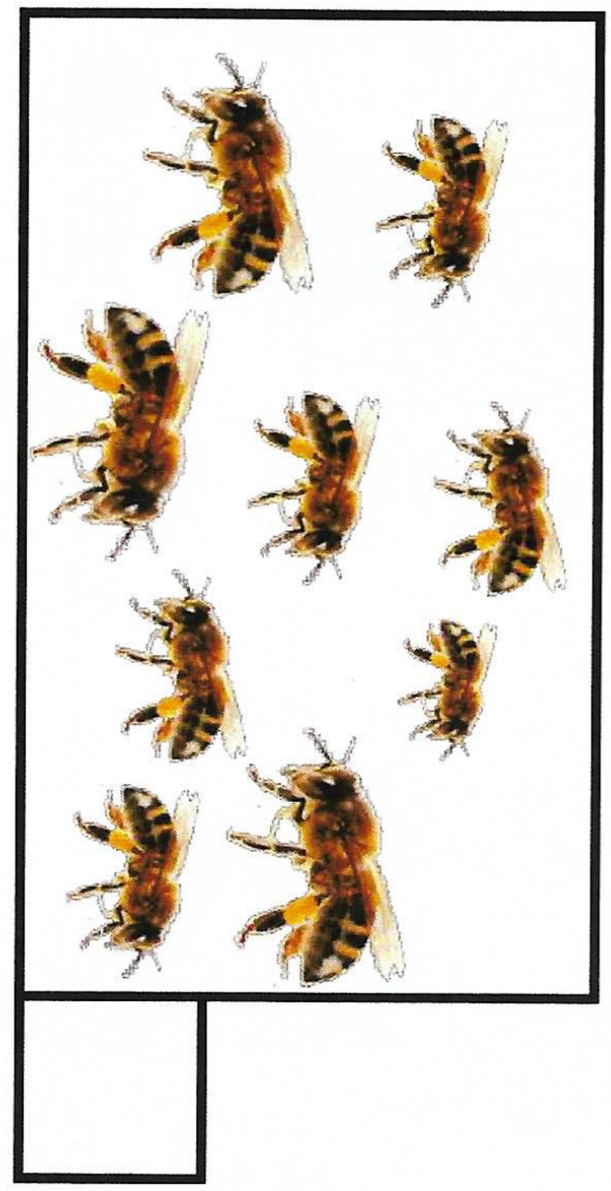

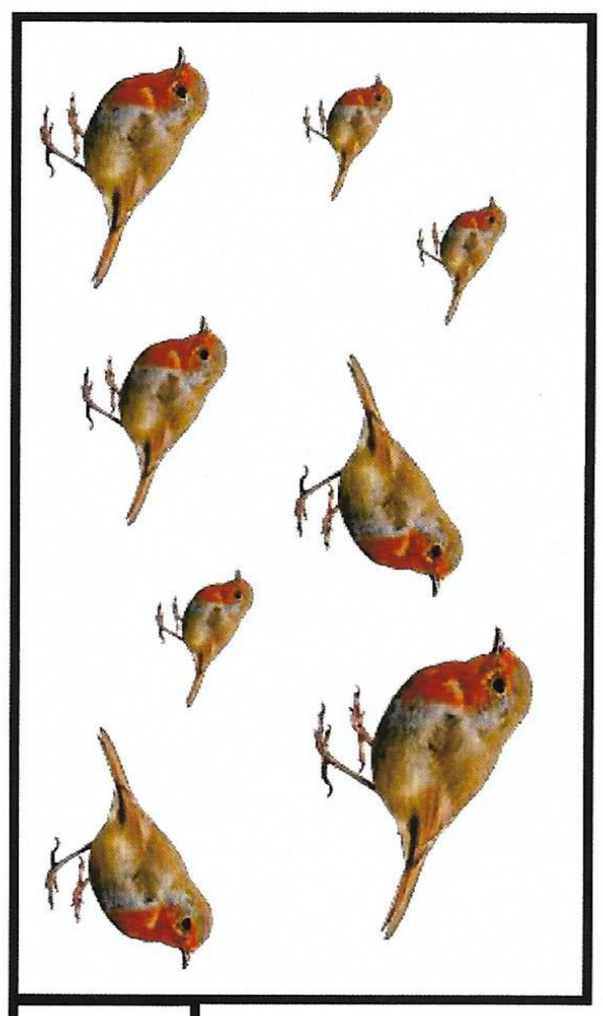

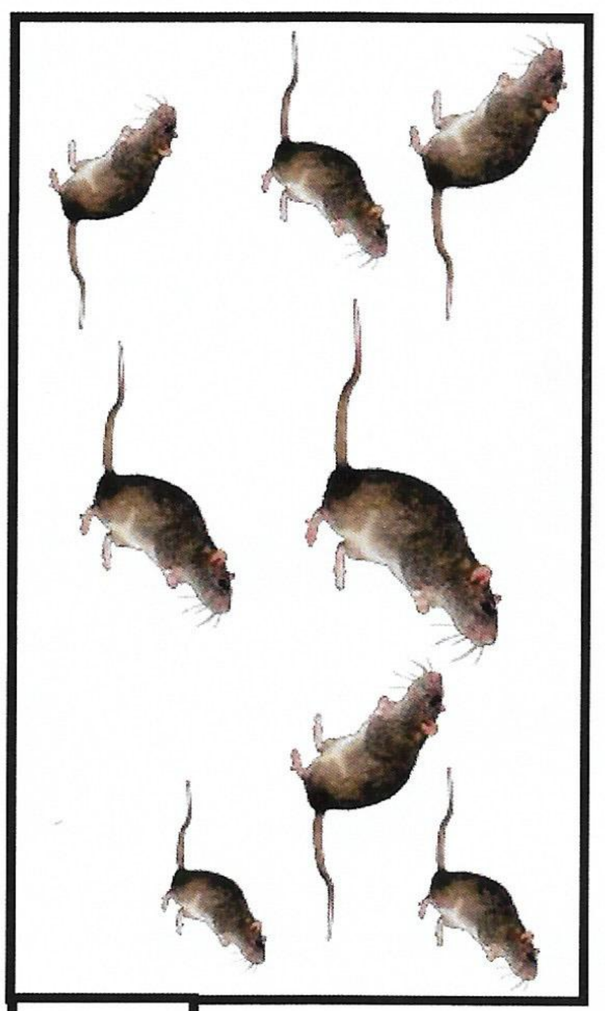

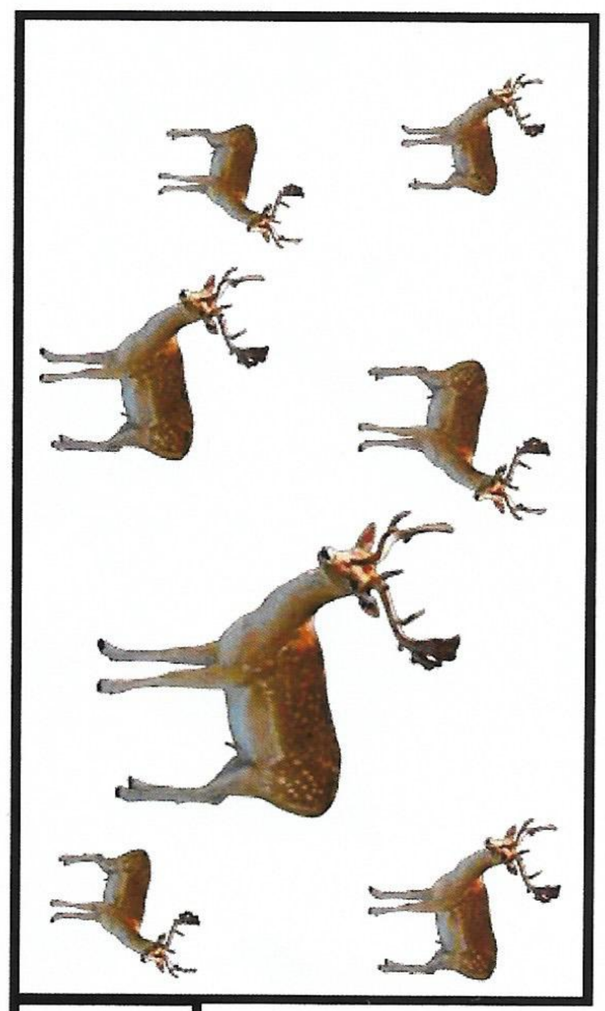

作业编号：1 - 6

作业名称：数与量的对应 - 10 以内的趣味数数练习（3）

使用说明：数一数大方框内的动物数量，在小方框里写下对应的数字。

孩子姓名：_____ 工作日期：_____

作业编号：1 - 6

作业名称：数与量的对应 - 10 以内的趣味数数练习（4）

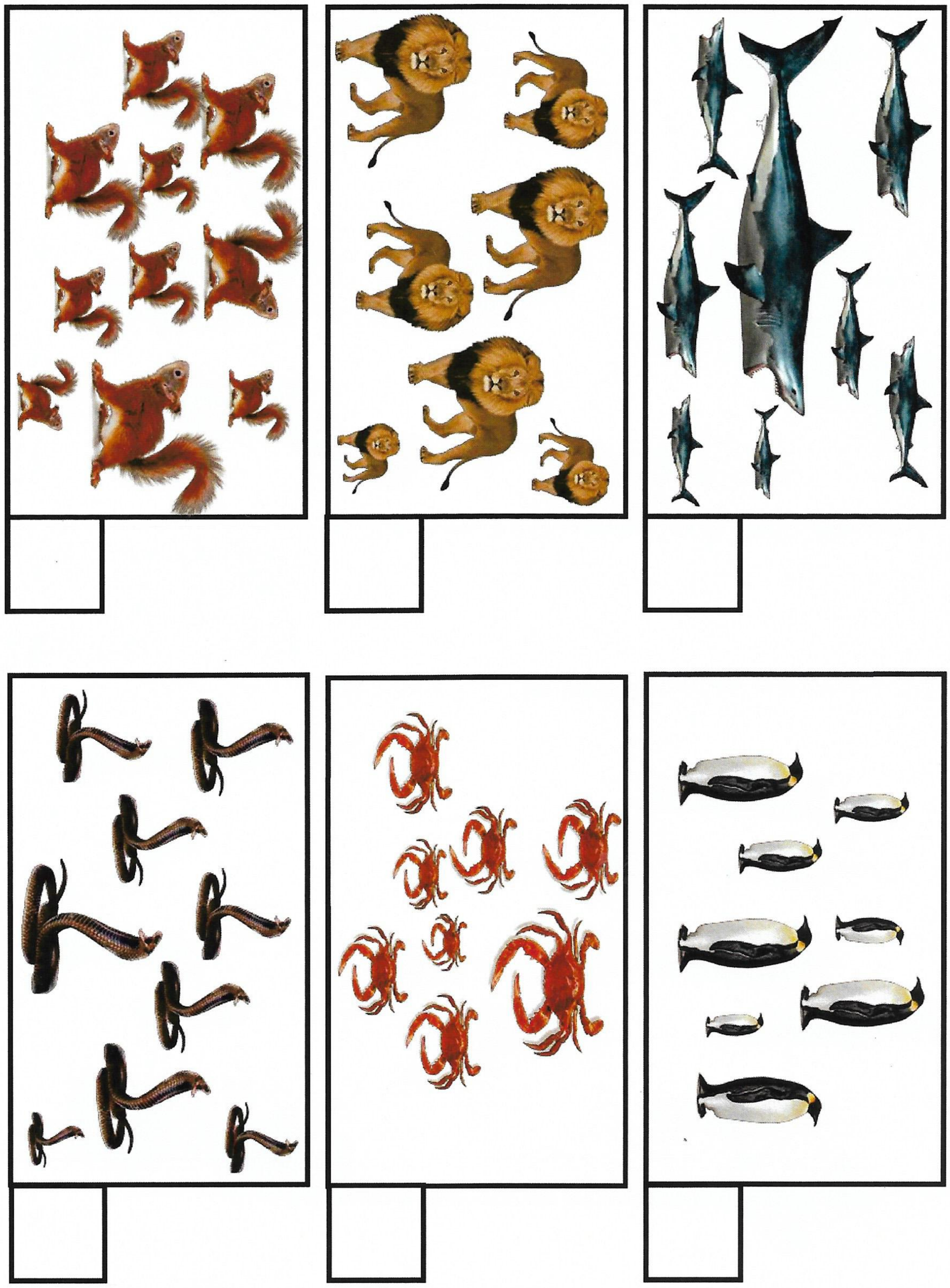

使用说明：数一数大方框内的动物数量，在小方框里写下对应的数字。

孩子姓名：_____ 工作日期：_____

作业编号：1 - 6

作业名称：数与量的对应 - 10 以内的趣味数数练习（6）

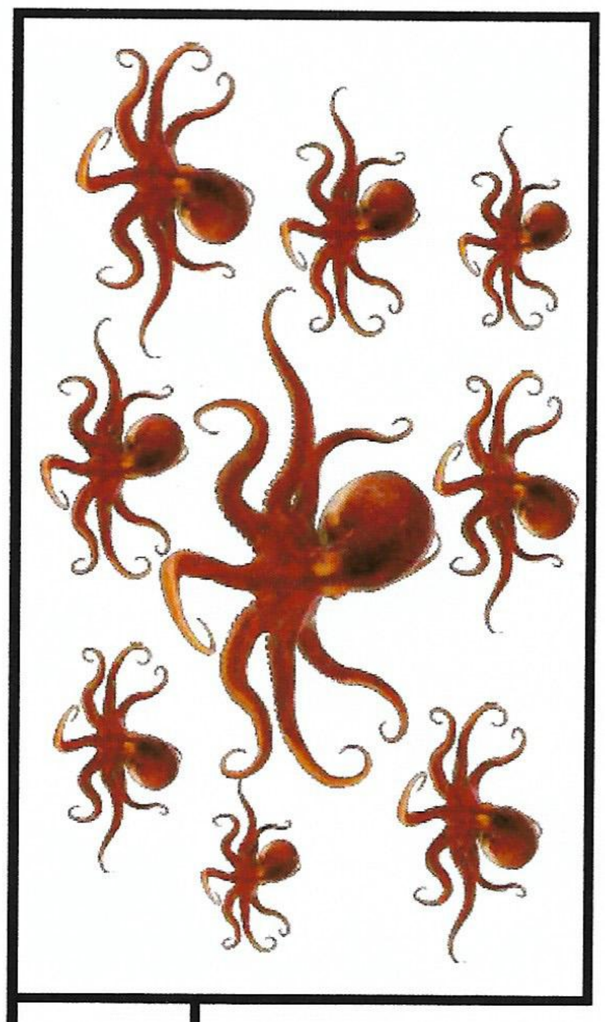

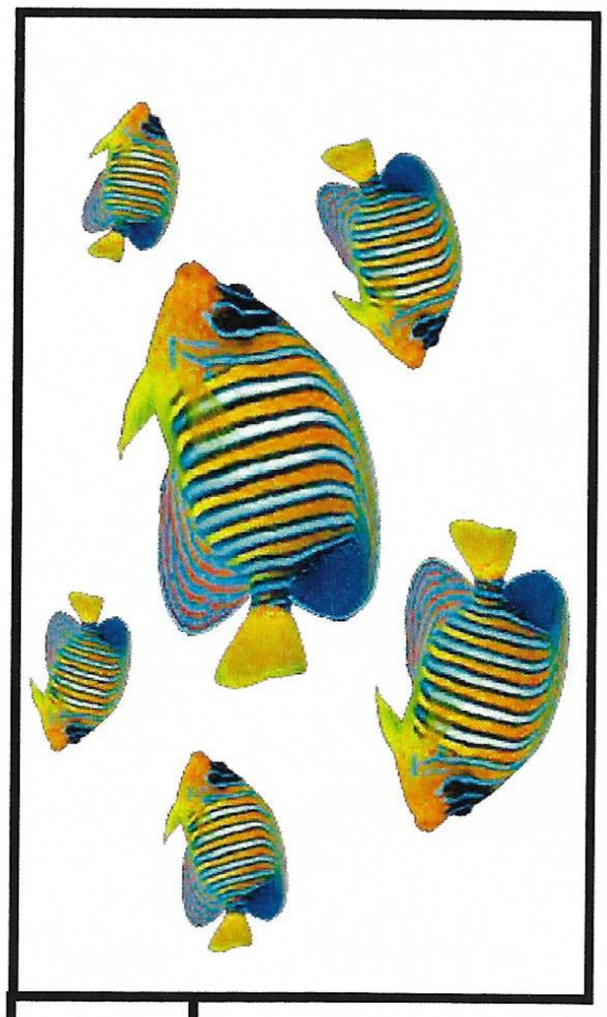

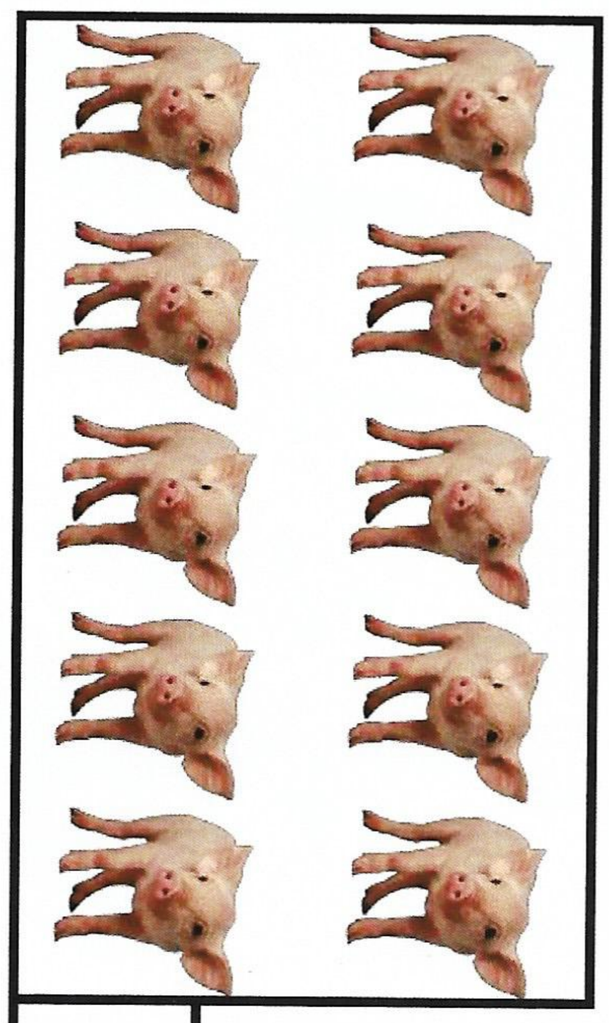

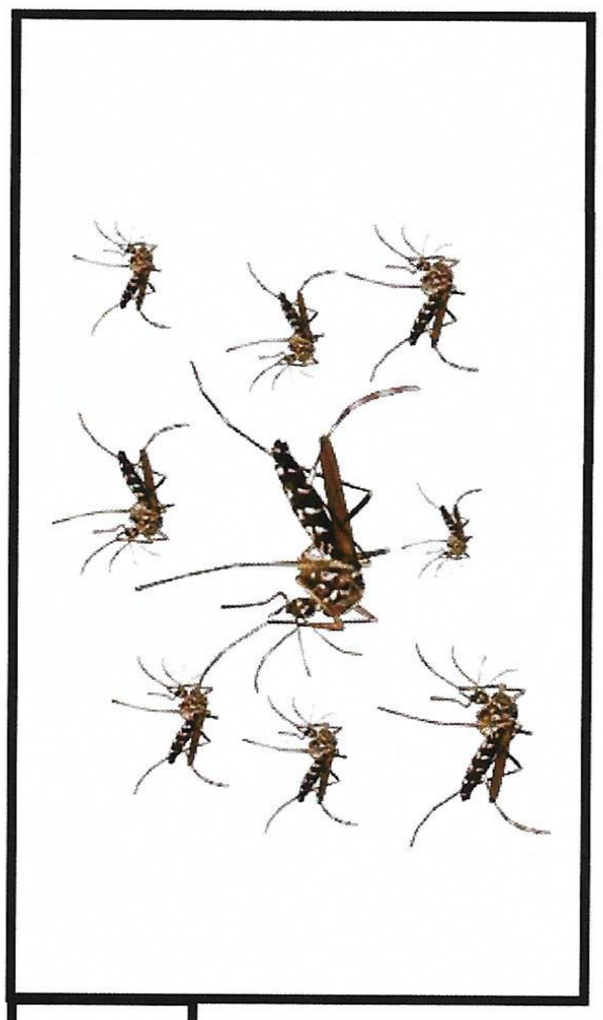

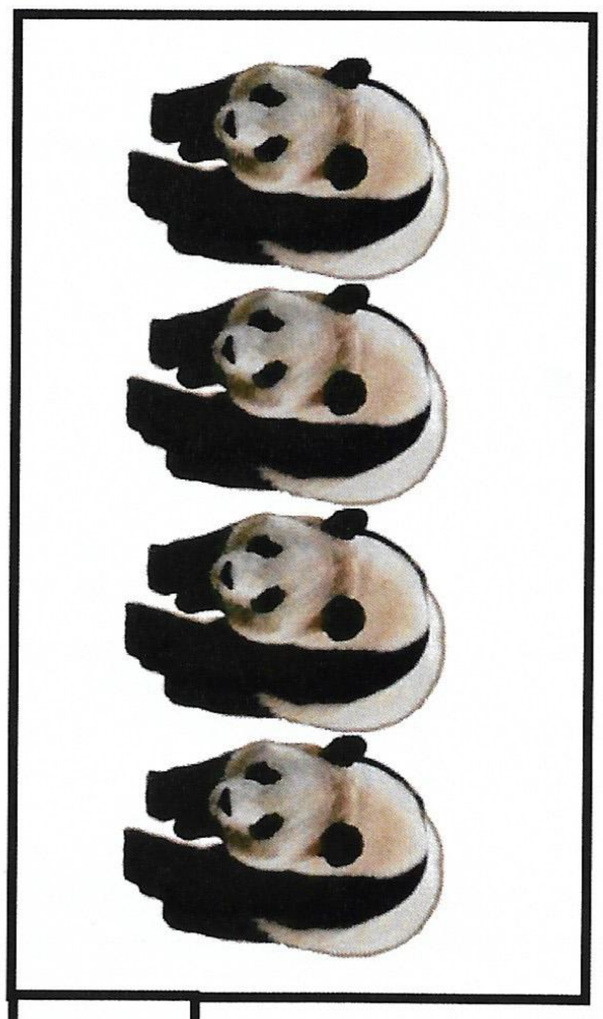

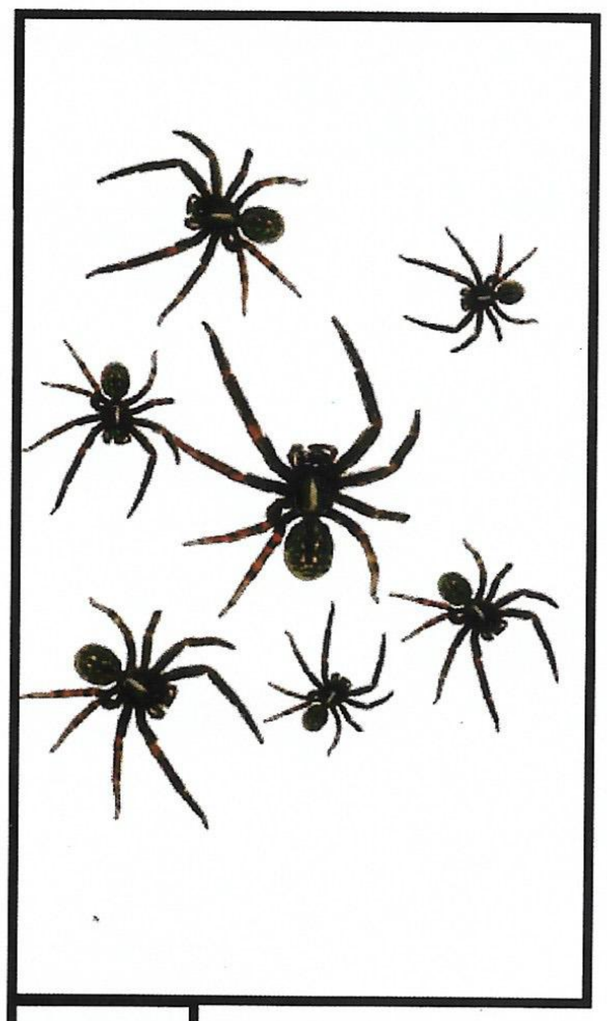

使用说明：数一数大方框内的动物数量，在小方框里写下对应的数字。

孩子姓名：_____ 工作日期：_____